۱) **DWG** پسوند کدام مورد زیر است؟

الف- فایل های نوشتاری

ب - فایل مربوط به عکس

ج - فایل های تصویری

د - فایل های ترسیمی

۲) در نوار ابزار منوی **Modify** مربوط به ..... است.

الف- مدیریت سبک متن

ب - مدیریت لایه ها

ج - ابزار ترسیمی

د - ویرایش موضوعات

۳) عملکرد کلید **Esc** چیست؟

الف- از ادامه دستور جلوگیری می کند.

ب - مانند کلید **Enter** است.

ج - اجرای دستور

د - مانند کلید **Spacebar** است.

٤) کلید میانبر ایجاد فایل جدید چیست؟

الف- **Ctrl+N**

ب - **Ctrl+Q**

ج - **Ctrl+S**

د - **Ctrl+O**

۵) دستور ..... برای ترسیم چند ضلعی های منتظم به کار می رود.

الف- **Line**

ب - **Polyline**

ج - **Polygon**

د - **Pedit**

٦) در فرمان **Line** ، تایپ کردن حرف **C** و زدن کلید ↵ در جلوی خط فرمان چه عملیاتی صورت می گیرد؟

Specify next point or [close/ undo]: C ↵

الف- انجام فرمان

ب - اتصال آخرین نقطه به اولین نقطه

ج - بازگشت به یک مرحله قبل

د - خاتمه‌ی دستور

۷) دستور **Pan** موجب .....

الف- جابجایی صفحه تصویر می شود.

ب - بزرگنمایی می کند.

ج - مشابه کلید **Esc** است.

د - قسمتی از ترسیمات را بزرگنمایی می کند.

۸) در این مختصات موقعیت هر نقطه توسط یک عدد و زاویه نسبت به مبدأ مختصات، مشخص می شود.

الف- دکارتی

ب - قطبی

ج - نسبی

د - نسبی قطبی

۹) **OOPS** دستوری است که:

الف- در دستور **line** آخرین خط را پاک می کند.

ب - آخرین اجرای دستور **Erase** را بی اثر می کند.

ج - حلقه های تو پر ترسیم می کند.

د - حلقه های تو خالی ترسیم می کند.

۱۰) تمام اجزاء در طول ترسیم در فرمان ..... یکپارچه اند.

الف- **Line**

ب - **Arc**

ج - **Pline**

د - **Circle**

۱۱) کلید فعال کردن میانبر **F**۱۰ مربوط به ..... است.

الف- **Polar**

ب - **Osnap**

ج - **Snap**

د - **Grid**

۱۲) برای رفع خستگی ترسیمات از فرمان ..... استفاده می شود.

الف- **Right**

ب - کلید **F**۵

ج - **Regen**

د - **Draw**

۱۳) برای دوران موضوعی حول نقطه ای، از دستور ..... استفاده می گردد.

الف- **Array**

ب - **Rotate**

ج - **Circle**

د - **Copy**

۱٤) EndPoint یعنی .....

الف- انتهای پاره خط

ب - وسط پاره خط

ج - وسط دایره

د - وسط کمان

۱٥) بوسیله کمک ابزار **Intersection** می توان،..... را یافت.

الف- ربع دایره

ب - مماس ها

ج - محل تقاطع دو پاره خط

د - نقاط

۱٦) در دستور **Trim** ، عبارت **Select cutting edges** به چه معنا است؟

الف- انتخاب موضوع

ب - تعیین لبه های برش

ج - برش موضوع

د - تعیین فاصله

۱۷) دستور ..... موضوعات یکپارچه را با حفظ شکل ظاهری به تعدادی پاره خط تجزیه می کند.

الف- **Trim**

ب - **Extend**

ج - **Break**

د - **Explode**

۱۸) در دستور **Extend** ابتدا باید ..... را انتخاب کرد.

الف- موضوع

ب - لبه

ج - اندازه امتداد

د - موضوع برش

۱۹) دستور **Srretch** برای ..... استفاده می شود.

الف- تغییر مقیاس

ب - تغییر سبک

ج - کشش موضوعات

د - ایجاد منحنی ها

۲۰) در صورتی می توان محتوای یک لایه را مشاهده کرد که هم ..... و ..... باشد.

الف- **Freeze - on**

ب - **Thaw – on**

ج - **Freeze - off**

د - **Thaw - off**

۲۱) کدام دستور زیر در لایه **Off** اثری ندارد.

الف- **Select object → All**

ب - **Plot**

ج - **Regen**

د - **Zoom → Extend**

۲۲) کدام گزینه باعث انتخاب همه‌ی لایه ها می شود؟

الف- **New layer**

ب - **Make curent**

ج - **Clear All**

د - **Select All**

۲۳) با کدام دستور می توان ویژگی های موضوعات را با یکدیگر مطابقت داد؟

الف- **Layer**

ب - **Matchprop**

ج - **By Layer**

د - **Current**

۲٤) ابزار مربوط به کدام دستور است؟

الف- **Scale**

ب - **Offset**

ج - **Rectangle**

د - **Mirror**

۲۵) برای تغییر مقیاس موضوعات از دستور ..... استفاده می شود.

الف- **Scale**

ب - **Offset**

ج - **Zoom**

د - **Zoom All**

۲۶) برای گرد کردن گوشه ها از کدام دستور استفاده می شود؟

الف- **Arc**

ب - **Fillet**

ج - **Circle**

د - **Distance**

۲۷)

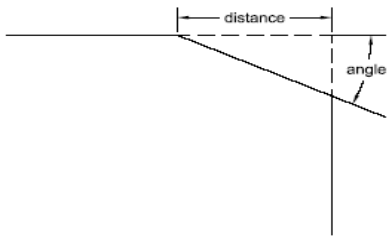

این شکل مربوط به کدام دستور است؟

الف- **Rectangle**

ب - **Width**

ج - **Extend**

د - **Chamfer**

۲۸) وظیفه دستور **Measure** چیست؟

الف- یک موضوع را به فواصل مساوی علامتگذاری می کند.

ب - یک موضوع را با طول های مشخص علامتگذاری می کند.

ج - عمل آن مانند دستور **Offset** است.

د - مانند **Point** ، نقطه می گذارد.

۲۹) برای درج علامت φ کدام کاراکتر صحیح است؟

الف- **% % d**

ب - **% % p**

ج - **% % c**

د - **% % o**

۳۰) برای زدن هاشور توپر کدام گزینه صحیح است؟

الف- **Pattern**

ب - **Solid**

ج - **Angle**

د - **Type**

۳۱) با کدام دستور می توان بلوکی را ایجاد کرد؟

الف- **Make Block**

ب - **Insert**

ج - **Wblock**

د - **Redraw**

۳۲) بوسیله دستور ..... می توان یک فایل ترسیمی را به عنوان بلوک در فایل جاری درج کرد.

الف- **Wblock**

ب - **Block**

ج - **Insert**

د - **Explod**

۳۳) با اجرای دستور **Format → Rename** می توان..... را تغییر داد.

الف- نام بلوک

ب - مسیر بلوک

ج - نوع فونت

د - رنگ لایه

۳٤) در تنظیم فونت ها، انتخاب کدام گزینه متن را معکوس (وارونه) می نویسد؟

الف- **Upside Down**

ب - **Back Wards**

ج - **Oblique Angle**

د - **Vertical**

۳۵) برای اندازه گیری پیاپی بطوری که ابتدای هر اندازه گذاری انتهای اندازه گذاری قبلی باشد از ..... استفاده می شود.

الف- **Baseline**

ب - **Continue**

ج - **Align**

د - **Style**

۳٦) با فعال شدن کدام فرمان موس با پرش حرکت می کند؟

الف- **Ortho**

ب - **Grid**

ج - **Polar**

د - **Snap**

۳۷) در فرمان **Layer** ، در کدام گزینه، حالت " جاری بودن" یک لایه تعیین می شود؟

الف- **Freez/Thaw**

ب - **Status**

ج - **Line Weight**

د - **Line Type**

۳۸)

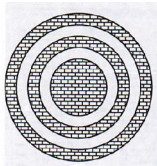

کدام گزینه در بخش **Island detection** ، از فرمان هاشور، می تواند هاشور را مطابق شکل مقابل اجرا کند؟

الف- **Customize**

ب - **Outer**

ج - **Normal**

د - **Ignore**

۳۹) فرمان **Dim Angular** چه عملی را انجام می دهد؟

الف- اندازه گیری متوالی

ب - اندازه گیری نسبت به یک نقطه مبدا

ج - اندازه گیری زاویه بین دو پاره خط

د - اندازه گیری بین دو خط

۴۰) برای تقسیم یک موضوع به قسمت های مساوی با استفاده از نقطه گذاری چه فرمانی کاربرد دارد؟

الف- **Divide**

ب - **Measure**

ج - **Break**

د - **Trim**

۴۱) کدام عبارت کاربرد دستور **Purge** را نشان می دهد؟

الف- ترسیم مجدد اشیاء و حذف علائم + در صفحه ترسیم

ب - ترسیم مجدد اشیاء منحنی که شکسته دیده می شوند

ج - اصلاح فایل و فونتهای استفاده شده در آن

د - کم کردن حجم فایل و حذف لایه های استفاده نشده

۴۲) با کدامیک از کمک ابزار زیر می توان "امتداد یک شکل باز" را انتخاب کرد؟

الف- **Extension**

ب - **Intersection**

ج - **Quadrant**

د - **Parallel**

۴۳) در نوار ابزار، گزینه **Style** به چه منظور استفاده می شود؟

الف- مدیریت فایل

ب - مدیریت سبک متن و اندازه گیری

ج - مدیریت لایه ها

د - مدیریت ویژگی ها

۴۴) تنظیمات **Layer** در چه منوئی قرار دارند؟

الف- **File**

ب - **Edit**

ج - **Format**

د - **Modify**

٤٥) به هر آنچه در اتوکد ترسیم شود ..... می گویند.

الف- لایه - **Layer**

ب - موضوع - **Object**

ج - سبک - **Style**

د - موضوع - **Properties**

٤٦) اگربعداز اجرای دستور **Point** دستور **DDPtype** را اجرا کرده و شکل و اندازه‌ی نقاط را تغییر دهید، آنگاه:

الف- علامت های قبلی نیز تحت تأثیر قرار خواهد گرفت.

ب - هر علامت نقطه ای که بعد از این عمل ترسیم شود با مدل جدید است.

ج - هیچ تغییری در علامتها ایجاد نمی شود.

د - سایز علامت ها تغییر می کند.

٤٧) کدام مسیر زیر برای محاسبه مساحت شکل ترسیم شده، صحیح می باشد؟

الف- **Tools → Inquiry → List**

ب - **Modify → Inquiry → List**

ج - **Tools → Inquiry → Area**

د - **Modify → Inquiry → Area**

٤٨) برای انتخاب نقاطی خاص بر روی موضوعات به صورت کاملاً دقیق از چه ابزار کمکی باید استفاده کرد؟

الف- **Object snap**

ب - **End point**

ج - **Cursor**

د - **Tool bar**

۴۹) در اندازه گذاری، برای تنظیم فاصله خط رابط تا موضوع مرجع کدام گزینه کاربرد دارد ؟

الف- **spacing**

ب - **offset origin**

ج - **suppress**

د - **extension**

۵۰) فرمان **Explode** بر روی کدامیک از فرمان های زیر قابل اجرا نیست؟

الف- **PLine**

ب - **Poly Gon**

ج - **Circle**

د - **Rectangle**

۵۱) در فرمان**Text style** با تغییر کدام خاصیت متن، حروف با محفوظ ماندن ارتفاع، پهن تر نوشته می شوند؟

الف- **Hight**

ب - **Oblique**

ج - **Back wards**

د - **Width Factor**

۵۲) اگر الگوی خطوط در نقشه، خیلی بزرگ یا خیلی کوچک باشد، با کدام متغیر می توان آن را به اندازه دلخواه تبدیل کرد؟

الف- **Line style**

ب - **Ltscale**

ج - **Line scale**

د - **Line type**

۵۳) آیکون 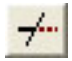 جهت دسترسی به کدام دستور می باشد؟

الف- **Braek**

ب - **Trim**

ج - **Extend**

د - **Chamfer**

۵٤) استفاده از گزینه **Through** در دستور **Offset** ، موازی کشی را به صورت ..... را امکان پذیر می کند.

الف- سرتاسر یکسان با اندازه از پیش تعیین شده

ب - سرتاسر متغیر با تعیین اندازه از قبل

ج - دستی با تعیین فاصله توسط کلیک کردن

د - موازی فقط داخل موضوعات

۵۵) برای خارج کردن موضوعات از حالت انتخاب، از کدام روش زیر می توان استفاده نمود؟

الف- تایپ حرف **R** و انتخاب موضوع مورد نظر

ب - بانگهداشتن **Alt** و کلیک بر روی موضوعات

ج - تایپ حرف **P**

د - **Esc**

۵٦) کدام فرمان بیش از یک بار قابل اجرا نیست .

الف- **Undo**

ب - **Offset**

ج - **Dist**

د - **Redo**

۵۷) در ترسیم **Donut**، اگر قطر داخلی را ..... وارد کنید به جای ترسیم حلقه، یک ..... ترسیم خواهد شد.

الف- یک – دایره

ب - صفر – **Donut**

ج - صفر – دایره توپر

د - صفر – بیضی

۵۸) سریع ترین روش اجرای دستور قبلی کدام گزینه است؟

الف- فشردن کلید **Enter**

ب - اجرای دوباره‌ی فرمان

ج - ورود به منو مربوطه

د - فشردن کلید **Ctrl**

۵۹) برای نسخه برداری موضوعات به فواصل مساوی سطری – ستونی از دستور ..... استفاده می شود.

الف- **Copy**

ب - **Offset**

ج - **Array**

د - **Rotate**

۶۰) در دستور **Offset** ، اگر دایره ای را **offset** کنید، آنگاه .....

الف- در فاصله‌ی تعیین شده دایره کپی می شود.

ب - در فواصل تعیین شده دایره کپی می شود.

ج - دایره ای هم مرکز با آن دایره در فاصله‌ی معین و در جهت مشخص کپی می شود.

د - دایره ای هم مرکز در بیرون آن دایره ایجاد می شود.

٦١) در منوی **Linetype** واژه‌ی **"load"** چه عملکردی دارد؟

الف- بارگذاری خط

ب - انتخاب خط

ج - مدل خط

د - مقیاس خط

٦٢) قدرت پنهان سازی لایه ..... شده نسبت به لایه ..... بسیار بیشتر است.

الف- **Thaw - Freeze**

ب - **on - Freeze**

ج - **on - Thaw**

د - **off – Freeze**

٦٣) در **Auto cad**، هر منو حاوی یک دسته‌ی خاص از ..... است.

الف- شکل ها

ب - نقشه ها

ج - دستورها

د - الگوها

٦٤) **"UCS"** یعنی:

الف- علامت دستگاه مختصات

ب - نوار مرورگر

ج - پنجره‌ی دستورات

د – مکان نما

٦٥) در صورت فشردن همزمان کلیدهای **Ctrl+S** چه فرمانی اجرا می گردد؟

الف– **QSave**

ب – **Osnap**

ج – **Grid**

د – **Print**

٦٦) برای جلوگیری از ادامه اجرای یک دستور کلید ..... را فشار دهید.

الف– **Enter**

ب – **Spacebar**

ج – **Esc**

د – **F١**

٦٧) در **Auto Cad** فشردن کلید **Enter** و ..... ، عموماً دارای مفهوم یکسانی است.

الف– **Esc**

ب – **Space bar**

ج – **F١**

د – **F٢**

٦٨) برای فعال کردن یا حذف یک نوار ابزار کدام مسیر زیر صحیح است؟

الف– **Toolbars → customize**

ب – **Toolbars → zoom**

ج – **Zoom → window**

د – **Zoom → limits**

۶۹) با استفاده از کلید **F۲** کدام گزینه اجرا می شود؟

الف– پنجره **Text** مربوط به خط فرمان نمایش داده می شود.

ب – فرمان **Text** انجام می شود.

ج – فرمان **Dtext** انجام می شود.

د – فرمان **Mtext** انجام می شود.

۷۰) از دستور **New** برای ..... یک فایل ترسیمی جدید استفاده می شود.

الف– سبک

ب – ایجاد

ج – حذف

د – تغییر

۷۱) با اجرای فرمان **Open** ..... .

الف– فایل جدید باز می شود.

ب – فایل موجود باز می شود.

ج – فایل جدید ایجاد می شود.

د – فایل بر اساس واحد متریک باز می شود.

۷۲) کلید میانبر باز کردن یک فایل موجود چیست؟

الف– **Ctrl + N**

ب – **Ctrl + Q**

ج – **Ctrl + O**

د - **Ctrl + P**

۷۳) برای خروج از برنامه اتوکد، کدام فرمان اجرا می شود؟

الف- **Ctrl + Z**

ب - **Alt + F۲**

ج - **Ctrl + Y**

د - **Alt + F۴**

۷٤) علامت نشانگر کدام مورد است؟

الف- **Line**

ب - **Circle**

ج - **Ellipse**

د - **Arc**

۷٥) پس از اجرای دستور **Line** در خط فرمان چه پیامی می بینید؟

الف- **Specify frirst point**

ب - **Select object**

ج - **Specify next point**

د - **Close**

۷٦) اگر در پیغام زیر حرف **u** را تایپ و **Enter** را بزنید، چه اتفاقی می افتد؟

specify next point or [close / undo]:

الف- انجام فرمان

ب - بازگشت به یک مرحله قبل

ج – اتصال آخرین نقطه به اولین نقطه

د – خاتمه‌ی دستور

۷۷) بوسیله‌ی دستور ..... می توان محدوده های پیش فرض ترسیم را تعریف و یا تغییر داد.

الف– **Pan**

ب – **Zoom**

ج – **Limits**

د – **Grid**

۷۸) در این مختصات موقعیت هر نقطه توسط یک جفت عدد مشخص می شود.

الف– دکارتی

ب – قطبی

ج – نسبی

د – نسبی قطبی

۷۹) در کدام مختصات موقعیت نقطه نسبت به مبداء دستگاه مختصات تعیین می شود؟

الف– دکارتی

ب – قطبی

ج – مطلق

د – نسبی

۸۰) در کدام مورد زیر اندازه‌ی ترسیم تغییر نمی کند؟

الف– **Zoom**

ب – **Scale**

ج – **Strech**
د – **Scale: ۰.۵**

۸۱) کدام دستور زیر موضوعات را پاک می کند؟
الف– **Off**
ب – **Freeze**
ج – **Layer - off**
د – **Erase**

۸۲) برای ویرایش چند خطی از دستوری به نام ..... استفاده می شود.
الف– **EDIT**
ب – **UNDO**
ج – **PEDIT**
د – **REDO**

۸۳) در ترسیم کمان **S , C , E** به چه معناست؟
الف– نقطه شروع کمان – مرکز کمان – نقطه‌ی پایان
ب – مرکز کمان – نقطه‌ی شروع – نقطه‌ی پایان
ج – زاویه کمان – شعاع – نقطه‌ی پایان
د – شعاع – زاویه کمان – نقطه‌ی پایان

۸٤) در فرمان ترسیم مستطیل، گزینه‌ی **Dimensions** ، به جای مختصات دوم، ..... را سؤال می کند.
الف– طول و عرض مستطیل
ب – ابتدا ابعاد مستطیل در راستای محور طول ها

ج – ابتدا ابعاد مستطیل در راستای محور عرض ها

د – اندازه مساحت مستطیل

۸۵) آیکون به چه معناست؟

الف– **Line**

ب – **Polygon**

ج – **Rectangle**

د – **Polyline**

۸۶) با انتخاب **Fillet** گوشه های مستطیل ..... می شود.

الف– گرد

ب – پخ

ج – ضخیم

د – پهن

۸۷) دستور ترسیم چند ضلعی منتظم کدام گزینه صحیح است؟

الف– **Polygon**

ب – **Polyline**

ج – **Line**

د – **Fillet**

۸۸) در صورت فعال بودن دکمه‌ی **ORTHO** چه عملی انجام می شود؟

الف– ترسیم زاویه‌ی ۳۵°

ب – ترسیم زاویه‌ی °۹۰
ج – ترسیم زاویه آزاد
د – ترسیم زاویه با مضربی از °۳۵

۸۹) کلید میانبر **F۸** مربوط به کدام گزینه‌ی زیر است؟
الف– **Grid**
ب – **Polar**
ج – **Ortho**
د – **Osnap**

۹۰) با فعال کردن کلید **Ortho** ، کلید ..... غیرفعال می شود.
الف– **Polar**
ب – **Osnap**
ج – **Snap**
د – **Grid**

۹۱) گزینه‌ی **Zoom – all** چه هدفی را دنبال می کند؟
الف– تمامی موضوعات دیده می شود.
ب – تمامی موضوعات در محدوده‌ی ترسیم تا حد ممکن بزرگ می شود.
ج – قسمتی از ترسیم به بزرگترین مقدار خود بزرگ خواهد شد.
د – فقط به اندازه‌ی پنجره‌ی **crossing** موضوع بزرگ خواهد شد.

۹۲) برای رفع مشکل شکستگی کمان و دایره از فرمان ..... استفاده می شود.
الف– **Right**

ب – **Bilps**
ج – **Regen**
د – **Draw**

۹۳) در کدام دستور زیر موقعیت موضوع انتخابی واقعاً نسبت به دستگاه مختصات جاری تغییر می کند؟
الف– **Zoom**
ب – **Pan**
ج – **Move**
د – **Window**

۹٤) نوار ابزار مربوط به کدام فرمان می باشد؟
الف– **Pan**
ب – **Rotate**
ج – **Scale**
د – **Array**

۹٥) کدام گزینه صحیح است؟
الف– تفاوت **copy** و **move** در حفظ نسخه‌ی اصلی موضوع است.
ب – فرمانهای **copy** و **move** کاملاً شبیه به هم هستند.
ج – **copy** و **move** عمل جابجایی موضوعات را انجام می دهند.
د – **copy** و **move** هر دو چند جابجایی انجام می دهند.

۹٦) **Copy** یک دستور ..... است.

الف- ویرایشی
ب - ترسیمی
ج - سبک **(style)**
د - اطلاعاتی

۹۷) برای نسخه برداری موضوعات به فواصل مساوی سطری – ستونی از دستور ..... استفاده می شود.
الف- **Copy**
ب - **Offset**
ج - **Array**
د - **Rotate**

۹۸) برای ایجاد کپی های موازی بهترین فرمان کدام است؟
الف- **Copy**
ب - **Offset**
ج - **Array**
د - **Move**

۹۹) در دستور **Offset** ، اگر دایره ای را **Offset** کنید آنگاه، .....
الف- در فاصله‌ی تعیین شده دایره کپی می شود
ب - در فواصل تعیین شده دایره کپی می شود
ج - دایره ای هم مرکز با آن دایره در فاصله‌ی معین و در و جهت مشخص کپی می شود.
د - دایره ای هم مرکز در بیرون آن دایره ایجاد می شود

۱۰۰) اصطلاح **"Object snap"** یعنی:

الف- کمک ابزارها

ب - فواصل بین نقاط

ج - پرش موس

د - ترسیم با فواصل مساوی

۱۰۱) اصطلاح **"Midpoint"** یعنی:

الف- انتهای ترسیم

ب - وسط پاره خط

ج - وسط دایره

د - وسط کمان

۱۰۲) بوسیله کمک ابزار ..... می توان محل برخورد دو پاره خط را یافت.

الف- **End point**

ب - **Mid point**

ج - **Inter section**

د - **Node**

۱۰۳) آیکون مربوط به فرمان..... است.

الف- **Extend**

ب - **Trim**

ج - **Break**

د - **Point**

۱۰٤) دستور **Break** مشابه کدام دستور زیر است:

الف- **Extend**

ب - **Trim**

ج - **Point**

د - **Move**

۱۰۵) دستور ..... امکان برش دادن موضوع را نسبت به یک یا چند موضوع دیگر برقرار می کند.

الف- **Extend**

ب - **Point**

ج - **Break**

د - **Trim**

۱۰٦) یک **Polygon** را با کدام دستور می توان به تعدادی پاره خط تجزیه کرد؟

الف- **Break**

ب - **Explod**

ج - **Extend**

د - **Trim**

۱۰۷) با کدام دستور پاره خط ادامه پیدا می کند تا به لبه‌ی مورد نظر برسد.

الف- **Break**

ب - **Explod**

ج - **Extend**

د - **Trim**

۱۰۸) منظور از ..... رنگی است که موضوعات جدید بر اساس آن به وجود خواهند آمد.

الف- رنگ جاری

ب - رنگ لایه صفر

ج - رنگ لایه قبلی

د - رنگ لایه دیوارها

۱۰۹) برای تجزیه بلوک به اجزای سازنده اش از دستور ..... استفاده می شود؟

الف- **Rename**

ب - **Break**

ج - **Trim**

د - **Explode**

۱۱۰) لایه ی جاری را می توان ..... کرد ولی نمی توان ..... کرد.

الف- **Thaw - on**

ب - **Freeze - on**

ج - **Freeze - off**

د - **Thaw - off**

۱۱۱) لایه‌ی **Off** شده در کدام دستور زیر اثر دارد؟

الف- **Plot**

ب - **Print**

ج - **Regen**

د – دستورات ترسیمی

۱۱۲) کدام گزینه‌ی زیر برای ایجاد یک لایه جدید به کار می رود.

الف– **New Layer**

ب – **Make Current**

ج – **Clear All**

د – **Select All**

۱۱۳) بوسیله‌ی دستور ..... می توان ویژگی های موضوعات را با یکدیگر مطابقت داد.

الف– **Layer**

ب – **Matchprop**

ج – **By Layer**

د – **Current**

۱۱٤) کدام دستور مربوط به قرینه سازی موضوع است؟

الف– **Scale**

ب – **Offset**

ج – **Rectangel**

د – **Mirror**

۱۱۵) اگر بخواهید یک چند خطی دارای پهنا را تو خالی ترسیم کنید، از کدام گزینه استفاده می کنید؟

الف– **Fill → on**

ب – **Fill → off**

ج - **Solid → on**

د - **Solid → off**

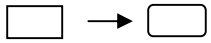

۱۱۶) در شکل روبرو چه دستوری به کار رفته است؟

الف- **Chamfer**

ب - **Fillet**

ج - **Offset**

د - **Fill - off**

۱۱۷) برای محاسبه‌ی مساحت یک مستطیل از دستور ..... استفاده می شود.

الف- **ID**

ب - **Dist**

ج - **List**

د - **Area**

۱۱۸) اگر انتخاب **Chamfer → distance** را داشته باشید، کدام گزینه صحیح است؟

الف- اندازه‌ی فاصله پخ زدن در یک ضلع مشخص شود.

ب - اندازه فاصله‌ی یک پخ و زاویه‌ی پخ مشخص می شود.

ج - اندازه فاصله‌ی پخ زدن در دو ضلع مشخص می شود.

د - اندازه‌ی زاویه‌ی پخ مشخص می شود.

۱۱۹) این دستور قادر است یک موضوع را به تعداد مساوی علامتگذاری کند.

الف- **Point**

ب - **Point → Size**

ج - **Offset**
د - **Divide**

۱۲۰) یک پاره خط ۱۵ سانتی را به قطعات ۲ سانتی تقسیم کنیم از کدام دستور زیر استفاده می شود.
الف- **Block**
ب - **Measiure**
ج - **Divide**
د - **Insert**

۱۲۱) در دستور **Text → style** کدام گزینه صحیح است؟
الف- روش چیدن
ب - موقعیت متن
ج - سبک متن دلخواه
د - نقطه‌ی شروع

۱۲۲) برای درج علامت درجه کدام کاراکتر صحیح است؟
الف- **% % d**
ب - **% % p**
ج - **% % c**
د - **% % u**

۱۲۳) در دستور **Hatch → Solid** ، هاشور به چه صورتی زده می شود؟
الف- با زاویه ی ۹۰°

ب – با بزرگی ۹۰ ٪
ج – هاشور توپر
د – هاشور توخالی

۱۲٤) اگر در دستور **Hatch** ، زبانه‌ی **Advanced** گزینه‌ی **Normal** را انتخاب کنید، کدام مورد زیر درست است؟

Hatch → Advanced → Normal

الف– موضوع یک در میان انتخاب می شود و هاشور می زند.
ب – خارجی ترین موضوع هاشور می خورد.
ج – همه‌ی موضوع هاشور می خورد.
د – بستگی به نوع موضوع دارد.

۱۲۵) با کدام دستور در حجم فایل صرفه جویی خواهد شد؟

الف– **Offset**
ب – **Hatch**
ج – **Fillet**
د – **Block**

۱۲٦) بوسیله ..... می توان بلوک را درج کرد.

الف– **Make**
ب – **Explod**
ج – **Insert**
د – **Delete**

۱۲۷) برای تغییر نام بلوک از کدام گزینه استفاده می شود؟

الف– **Format → Rename**

ب - **Insert**
ج - **Make**
د - **Erase**

۱۲۸) برای ایجاد یک فایل ترسیمی از بلوک در خط فرمان چه چیزی تایپ شود؟
الف- **Insert**
ب - **Make**
ج - **Delete**
د - **Wblock**

۱۲۹) برای محاسبه فاصله بین دو نقطه از کدام دستور استفاده می شود؟
الف- **List**
ب - **Dist**
ج - **Block**
د - **Inquriy**

۱۳۰) برای اندازه گیری پیاپی با مبدأ یکسان از کدام گزینه استفاده می شود؟
الف- **Dim → Base line**
ب - **Dim → continue**
ج - **Dim → Aligne**
د - **Dim → style**

۱۳۱) برای اندازه گذاری شعاع دایره کدام گزینه بهتر است؟
الف- **Dim → Diameters**

ب - **Dim → style**
ج - **Dim → Redius**
د - **Dim → Aligne**

۱۳۲) **Dimention line** کدام گزینه است؟
الف- خط اندازه
ب - خط امتداد
ج - فلش
د - مبدأ اندازه

۱۳۳) گزینه **Dim → Leader** چه کاری انجام ی دهد؟
الف- خط راهنما
ب - خط اندازه
ج - خط امتداد
د - مبدأ اندازه گیری

۱۳٤) اگر الگوی خطوط در نقشه، خیلی بزرگ یا خیلی کوچک باشد، با کدام متغیر می توان آن را به اندازه دلخواه تبدیل کرد؟
الف- **Line style**
ب - **Ltscale**
ج - **Line scale**
د - **Line type**

۱۳۵) در کدام حالت نصب نرم افزار اتوکد ، برنامه بطور کامل نصب می شود ؟

الف)**typical** ب) **full** ج) **compact** د) **custom**

۱۳۶) کدامیک از گزینه های زیر بیانگرنقطه ایبه فاصله ۶/۵از نقطه قبلی ۴۵ درجه با محور می باشد ؟

الف) ۶/۵<۴۵ ب) ۴۵< ۶/۵ ج) @ ۶/۵<۴۵ د) @ ۴۵< ۶/۵

۱۳۷) منظور از **C.S.L** در ترسیم دایره، وارد کردن کدام است ؟

الف) شروع،مرکز،طول وتر ب) مرکز،شروع،طول وتر ج) مرکز،شروع،زاویه د) مرکز،شروع،امتدادکمان

۱۳۸) منظوراز**point۲** درترسیم دایره ،واردکردن کدام است ؟

الف)ابتداوانتهای قطر ب) ابتداوانتهای شعاع ج) مرکز و شعاع د) مرکز و قطر

۱۳۹) دستور **ELLIPSE** جهت ترسیم کدام گزینه بکار می رود ؟

الف) دایره ب) چندضلعی ج) خطوط منحنی د) بیضی

۱٤۰) کاربرد دستور **trim** کدام است ؟

الف) برش قسمتی از موضوع ب) برش قسمتی ازموضوع باتوجه به لبه مشخص

ج)امتدادقسمتی ازموضوع　　د) امتداد قسمتی ازموضوع باتوجه به لبه مشخص

۱٤۱) برای تغییر درنقشه های قبلی وذخیره فایل بانامی دیگر ،ازکدام گزینه استفاده می شود ؟

الف)**Save as**　　ب)**Open**　　ج)**New**　　د) **Save**

۱٤۲) جهت خروج ازبرنامه اتوکدازچه دستوری استفاده می شود ؟

الف) **New**　　ب) **Exit**　　ج) **Quit**　　د) **Save as**

۱٤۳) شکل کلی مختصات نسبی قطبی کدام است ؟ (**P** طول و**Θ** زاویه)

الف) **P ،Θ**　　ب) **P < Θ**　　ج) **@ Θ <P**　　د) **@ P < Θ**

۱٤٤) کدام مختصات دارای شکل کلی **Y** و **X** است ؟

الف) مختصات نسبی　　ب) مختصات مطلق　　ج) مختصات قطبی　　د) مختصات دکارتی

۱٤٥) حالت **TTR** برای ترسیم دایره با استفاده از کدام گزینه می باشد ؟

الف) شعاع ،مرکز　　ب) قطر ،مرکز　　ج) سه نقطه　　د) مماس ،مماس ،شعاع

۱٤٦) **Redo** تا چندباردستور **Undo** را خنثی می کند ؟

الف) یک ب) دو ج) صد د) محدودیت ندارد

۱۴۷) ازکدام دستوربرای اندازه گذاری در اتوکداستفاده می شود .؟

الف) **Diameter** ب)**D text** ج) **Dim** د) **Text**

۱۴۸) توسط کدام دستور ،می توان آخرین موضوعات حذف شده توسط **Erase** را به نقشه بازگرداند؟

الف) **Redraw** ب)**Redo** ج) **Regen** د) **oops**

۱۴۹) کدام گزینه در دستور **Grid** صحیح نیست ؟

الف) نقاط شبکه بندی رابه فاصله مشخص تنظیم می نماید . ب) نقاط شبکه بندی راحذف می نماید.

ج) نقاط شبکه بندی راافقی وعمودی تنظیم می نماید. د)به کمک کلید **F۷** حالت تنظیم رامی توان تغییرداد.

۱۵۰) دستور **Ray** جهت رسم ..... به کار می رود .

الف) نیم خط ب) خط ج) پاره خط د) شعاع

۱۵۱) گزینه **Inscribed in circle** موجب رسم چند ضلعی ..... می شود .

الف) محیط بر دایره ب) هم شعاع دایره ج) محاط در دایره د) مماس بر دایره

۱۵۲) منظور از **Edge** در ترسیم چند ضلعی چیست ؟

الف) شعاع دایره محاطی ب) شعاع دایره محیطی ج) مرکز چند ضلعی د) یک ضلع چند ضلعی

۱۵۳) کدام گزینه موجب ترسیم مجدد کلیه نماها می شود ؟

الف) **Regen** ب)**Redraw** ج) **Redraw wall** د) **Regen all**

۱۵٤) گزینه **Extents** از دستور **Zoom** موجب نمایش ..... در ناحیه ترسیم می شود ؟

الف) کلیه اشیاء رسم شده ب) کل ناحیه ترسیم ج) اشیاء انتخاب شده د) کلیه گزینه ها

۱۵۵) برای ترسیم خط تا بی نهایت از کدام دستور استفاده می شود ؟

الف) **Ray** ب) **Multi line** ج) **X line** د) **Poly line**

۱۵٦) جهت انتخاب اشیاء بصورت گذراندن یکسری خط از روی آنها از کدام گزینه استفاده می شود ؟

الف) **Window** ب) **Fence** ج) **Crossing** د) **All**

۱۵۷) گزینه **Snap X Spacing**از کادر محاوره ای **Drafting Sitting** جهت تنظیم ..... به کار می رود ؟

الف) تنظیم فاصله های عمودی چسبندگی ب) فاصله عمودی شبکه

ج) تنظیم فاصله های افقی چسبندگی د) فاصله افقی شبکه

۱۵۸) دستور **pan** جهت ..... اشیاء در ناحیه ترسیم می شوند .

الف) جابجائی ب) حذف ج) تغییر مقیاس د) تغییر مشخصات

۱۵۹) دستور **Divide** اشیاءرابه ..... تقسیم می کند .

الف) اجزایشان ب) تعداد بخشهای مورد نظر ج) اندازه های دلخواه د) هیچکدام

۱۶۰) دستور **Measure** اشیاءرابه ..... تقسیم می کند .

الف) اجزایشان ب) تعداد بخشهای مورد نظر ج) اندازه های دلخواه د) هیچکدام

۱۶۱) از کدام دستورجهت تنظیم سبک نقاط استفاده می شود ؟

الف) **Point edit** ب) **point style** ج) **Point** د) **P line**

۱۶۲) با توجه به محدودیت فضای خالی رایانه هنگام نصب اتوکد کدام گزینه استفاده می شود ؟

الف) **Full** ب) **Compact** ج) **Custom** د) **Typical**

۱۶۳) برای انتخاب موضوعات ترسیم شده ،پنجره ای باز کردیم دیدیم فقط ترسیماتی که بصورت کامل داخل کادر انتخابی قرارگرفتند خط چین شده اند . از کدام روش انتخاب موضوعات استفاده شده است ؟

الف) **Window** ب) **Fence** ج) **Crossing** د) **All**

۱٦٤) برای اندازه گذاری اطراف پلان کدام یک از دستورهای اندازه گذاری سریعتر و مناسب تر است ؟

الف) **Aligned** ب)**Continue** ج) **Base line** د) **Ordinate**

۱٦٥) از کدامیک از دستورهای زیر برای ترسیم یک شکل یکپارچه بروی اشکال ترسیم شده استفاده می گردد؟

الف) **Break** ب) **Block** ج) **Boundry** د) **Break at point**

۱٦٦) کاربرد دستور **Distance** در محیط اتوکد کدام است؟

الف) بدست آوردن فاصله دو نقطه ب) بدست آوردن مختصات یک نقطه ج) بدست آوردن زمان ترسیم د) بدست آوردن لیست دستورات

۱٦٧) از کدام دستور برای بدست آوردن مساحت در محیط اتوکد استفاده می شود؟

الف) **ID Point** ب) **Area** ج) **Time** د) **Status**

۱٦٨) در تنظیمات مربوط به لایه ها در محیط اتوکد، برای تنظیم ضخامت خط کدام گزینه به کار می رود؟

الف) **Line Weight** ب) **Line Type** ج) **Color** د) **Plot**

۱٦٩) برای قفل کردن یک لایه از کدام گزینه استفاده می شود؟

الف) **Freeze** ب) **Lock** ج) **Thaw** د)**Un Lock**

۱۷۰) برای اینکه ترسیمات یک لایه روی صفحه تصویر دیده نشود، از کدام گزینه استفاده می شود؟

الف) **Off** ب) **Lock** ج) **Thaw** د) **On**

۱۷۱) برای ساخت یک مجموعه یکپارچه از اشیاء ترسیم شده از دستور ..... استفاده می شود.

الف) **Hatch** ب) **Block** ج) **Insert** د) **Point**

۱۷۲) برای تجزیه یک بلوک ساخته شده در محیط اتوکد از کدام دستور استفاده می شود؟

الف) **Extend** ب) **Block** ج) **Explode** د) **X Line**

۱۷۳) کاربرد دستور **Hatch**کدام است؟

الف) ترسیم خطوط نامحدود ب) ترسیم دایره ج) ترسیم هاشور د) یکپارچه کردن اشکال

۱۷٤) کدامیک از گزینه های منوی **Dimension** برای اندازه گیری مورب به کار می رود؟

الف) **Linear** ب) **Aligned** ج) **Angular** د) **Arc Length**

۱۷۵) از گزینه **Base line** در منوی **Dimension** به چه منظوری استفاده می شود؟

الف) اندازه گیری از یک مبنای مشخص ب) اندازه گیری پیوسته و ادامه دار ج) اندازه گیری سریع د) بروز رسانی اندازه ها

۱۷٦) انتخاب کدام گزینه در دستور **Text** باعث انتخاب قلم نوع حروف می باشد؟

الف) **Font** ب) **Height** ج) **Vertical** د) **Apply**

۱۷۷) کاربر د گزینه **Plot Scale** در دستور پلات کدام است؟

الف) تنظیم محدوده چاپ ب) تنظیم حاشیه چاپ ج) تنظیم مقیاس چاپ د) تنظیم اندازه چاپ

۱۷۸) از کدام گزینه برای انتخاب نوع رنگ ترسیمات در دستور **Plot** استفاده می شود؟

الف) **Color** ب) **Line Weight** ج) **Line Type** د) **Fill Style**

۱۷۹) کدامیک از گزینه های منوی **Dimension** برای اندازه گیری افقی و قائم به کار می رود؟

الف) **Linear** ب) **Aligned** ج) **Angular** د) **Arc Length**

۱۸۰) کدامیک از گزینه های منوی **Dimension** برای اندازه گیری زاویه دو خط به کار می رود؟

الف) **Linear** ب) **Aligned** ج) **Angular** د) **Arc Length**

۱۸۱) کدامیک از گزینه های منوی **Dimension** برای اندازه گیری پیوسته به کار می رود؟

الف) **Continue** ب) **Base line** ج) **Dim update** د) **Dim style**

۱۸۲) برای خارج ساختن لایه از حالت **Freeze** کدام گزینه به کار می رود؟

الف) **Freeze** ب) **Lock** ج) **Thaw** د) **Un Lock**

۱۸۳) پسوند فایل های اتوکد کدام است؟

Pdf **jpg** **txt** **dwg**

۱۸٤) دستور ..... برای ترسیم پاره خط به کار می رود.

arc **Polygone** **Line** **Pedit**

۱۸۵) **EndPoint** یعنی .....

انتهای پاره خط وسط پاره خط وسط دایره وسط کمان

۱۸٦) برای گرد کردن گوشه ها از کدام دستور استفاده می شود؟

Arc **Fillet** **Circle** **Distance**

۱۸۷) وظیفه دستور **Circle** چیست؟

اندازه گذاری ترسیم دایره ترسیم چند ضلعی ترسیم نقطه

۱۸۸) برای زدن هاشور کدام گزینه صحیح است؟

Copy **hatch** **Rotate** **Offset**

۱۸۹) کاربرد کلید تابعی **F۸** در اتوکد کدام است؟

برای شطرنجی شدن صفحه اتوکد برای ترسیم خطوط افقی و عمودی

برای ترسیم خطوط زاویه دار برای ترسیم خطوط به طور دستی

۱۹۰) وظیفه دستور **Mirror** چیست ؟

پاک کردن اشکال کپی گرفتن از اشکال قرینه کردن اشکال چرخاندن اشکال

۱۹۱) برای ذخیره کردن فایل های ترسیمی اتوکد در کامپیوتر از کدام دستور استفاده می شود؟

Open **Save** **New** **Exit**

۱۹۲) کدام دستور زیر برای تهیه چاپ از نقشه استفاده می شود؟

Paste **Copy** **Print** **Cut**

۱۹۳) کلید میانبر روش (**Ortho**)جهت ترسیم خطوط عمودی و افقی کدام است؟

F۸ **F۷** **F۶** **F۵**

۱۹٤) جا به جا کردن موضوعات با دستور.....امکان پذیر میباشد.

TRIM **Move** **Rotate** **Offset**

۱۹۵) هرگاه بخواهیم از موضوعات انتخاب شده یک ترسیم موازی با فاصله دلخواه داشته باشیم از فرمان.....استفاده میکنیم.

Draw **Offset** **Trim** **Modify**

۱۹۶) برای پخ زدن گوشه های یک ترسیم از فرمان.....استفاده میکنیم.

Mirror **Offset** **Chamfer** **Ray**

۱۹۷) در صورتی که بخواهیم بخشی از شئ را حذف نماییم از دستور.....استفاده میکنیم.

Block **Break** **Erase** **Wblock**

۱۹۸) کدام فرمان برای اصلاح خطوط تا یک مرز مشخص به کار می رود؟

More **Offset** **Trim** **Break**

۱۹۹) از گروه کمک رسم ها (**Osnap**) کدام گزینه " مماس به یک خط " را نشان می دهد؟

Mid Point **Tangent** **Center** **Quadrant**

۲۰۰) کدام گزینه عکس عمل انتخاب **Off** را در دستور **Layer** انجام میدهد؟

Freeze **ON** **Unlock** **Thaw**

۲۰۱) کدام گزینه مربوط به کاربرد فرمان **Mirror** میباشد؟

ترسیم خطوط بصورت یکپارچه جا به جایی موضوعات

آینه کردن موضوعات بزرگ و کوچک کردن موضوعات

۲۰۲) در تنظیمات لایه برای ساختن لایه جدید رنگ پیش فرض لایه چیست؟

آبی سفید زرد قرمز

۲۰۳) جهت پاک کردن موضوعات از دستور .....استفاده میشود.

Trace **Solid** **Pdsize** **Erase**

۲۰٤) برای تنظیمات نوشته ها(**TEXT**) انتخاب گزینه**BL** به چه معناست؟

انتخاب نقطه بالا و وسط متن — انتخاب نقطه پایین و سمت راست

انتخاب نقطه پایین و وسط متن — انتخاب نقطه پایین و سمت چپ

۲۰۵) کدامیک فرمان **" Ellipse "** جهت ترسیم کدام مورد استفاده می شود؟

بیضی — مستطیل — چند ضلعی — دایره

۲۰٦) فشردن کلید **Enter** یا **Space bar** در جلوی خط فرمان موجب چه عملیاتی می شود؟

مکان نما را به جلو می برد. — به دستور پایان می دهد.

موجب اجرای دستور قبلی می شود. — حالت پیش فرض را برمیگزیند.

۲۰۷) برای افزودن و برداشتن نوارابزارهای موجود در صفحه اتوکد از کدام گزینه استفاده می کنیم؟

Tools – Option — **View – Tools**

View - Display — **Tools - Inquiry**

۲۰۸) فرمان **Dim Angular** چه عملی را انجام می دهد؟

اندازه گیری متوالی — اندازه گیری نسبت به یک نقطه مبدا

اندازه گیری زاویه بین دو پاره خط — اندازه گیری بین دو خط

۲۰۹) کدام دستور برای گرد کردن گوشه دو خط به کار می رود؟

Chamfer **Fillet** **Move** **Scale**

۲۱۰) در صورتیکه خطوطی مانند نقطه چین یا خط چین پیوسته نمایش داده شود، برای رفع این مشکل از کدام دستور استفاده می شود؟

Line Type **Limits** **Lt scale** **Line Weight**

۲۱۱) برای خارج ساختن یک لایه از حالت انجماد از کدام دستور استفاده می شود؟

Freeze **Lock** **On** **Thaw**

۲۱۲) برای تجزیه کردن موضوعاتی مانند هاشور و یا بلوک از کدام دستور استفاده می شود؟

Explode **Block** **Array** **Offset**

۲۱۳) سریع ترین روش دستیابی به یک دستور در محیط اتوکد کدام است؟

استفاده از منو استفاده از ابزار استفاده از منوی صفحه ای تایپ میانبر دستور

۲۱٤) در روش انتخاب " **Crossing** " چه اشیایی انتخاب می شوند ؟

اشیایی که داخل محدوده قرار گرفته اند اشیایی که داخل محدوده و یا با محدوده در تماس اند

کلیه اشیاء موجود در صفحه اشیایی که در مرحله قبلی انتخاب شده اند

۲۱۵) برای دوران یک شکل از کدام دستور استفاده می شود؟

Mirror **Array** **Rotate** **Move**

۲۱٦) جهت رساندن یک خط به خط دیگر از دستور ..... استفاده می کنیم.

Extend **Rotate** **Mirror** **Node**

۲۱۷) کاربرد دستور **Line weight** جهت ..... می باشد.

تغییر رنگ لایه تعیین ضخامت خطوط فریزکردن لایه تعیین رنگ لایه

۲۱۸) درمنوی **dimension** با استفاده از کدام گزینه زیر می توان زاویه میان دو خط را اندازه گیری نمود؟

Center **Radius** **Diameter** **Angular**

۲۱۹) جهت **print** گرفتن از کلید ترکیبی ..... استفاده می شود.

Ctrl + e **Ctrl + l** **Ctrl + p** **Ctrl + s**

۲۲۰) از کدامیک از دستورهای زیر برای ترسیم کمان استفاده می شود؟

Solid **Donut** **Arc** **Circle**

۲۲۱) فرمان **Dim – Baseline** چه عملی انجام می دهد؟

اندازه گیری زاویه ای اندازه گیری نسبت به یک نقطه مبدا

اندازه گیری شعاعی اندازه گذاری متوالی

۲۲۲) جا به جا کردن موضوعات با دستور.....امکان پذیر میباشد.

TRIM **Move** **Rotate** **Offset**

۲۲۳) کدام فرمان برای اصلاح خطوط تا یک مرز مشخص به کار می رود؟

More **Offset** **Trim** **Break**

۲۲٤) به هر شی ترسیم شده در محیط اتوکد چه می گوئیم؟

object **Draw** **Technic** **line**

۲۲۵) کدامیک از گزینه های زیر به معنای عمود بر خط در گروه کمک رسم ها (**o snap**) می باشد؟

Mid point **End point** **Perpendecular** **Intersection**

۲۲۶) کدامیک از گزینه های زیر به معنای محل تقاطع در گروه کمک رسم ها (**o snap**) می باشد؟

Mid point **End point** **Perpendecular** **Intersection**

۲۲۷) کدامیک از دستورهای زیر برای یکپارچه کردن چند شی ترسیم شده در محیط اتوکد به کار می رود؟

TRIM **Move** **Bloke** **Offset**

۲۲۸) کدامیک از دستورهای زیر برای خارج کردن یک شی از حالت یکپارچگی به کار می رود؟

More **Offset** **Trim** **Explode**

۲۲۹) از کدام منوی زیر برای اندازه گذاری ترسیمات در محیط اتوکد استفاده می شود؟

Draw **Modify** **Dimention** **View**

۲۳۰) از کدامیک از منوهای زیر برای ویرایش ترسیمات در محیط اتوکد استفاده می شود؟

Draw **Modify** **Dimention** **View**