جزوه آموزش برق

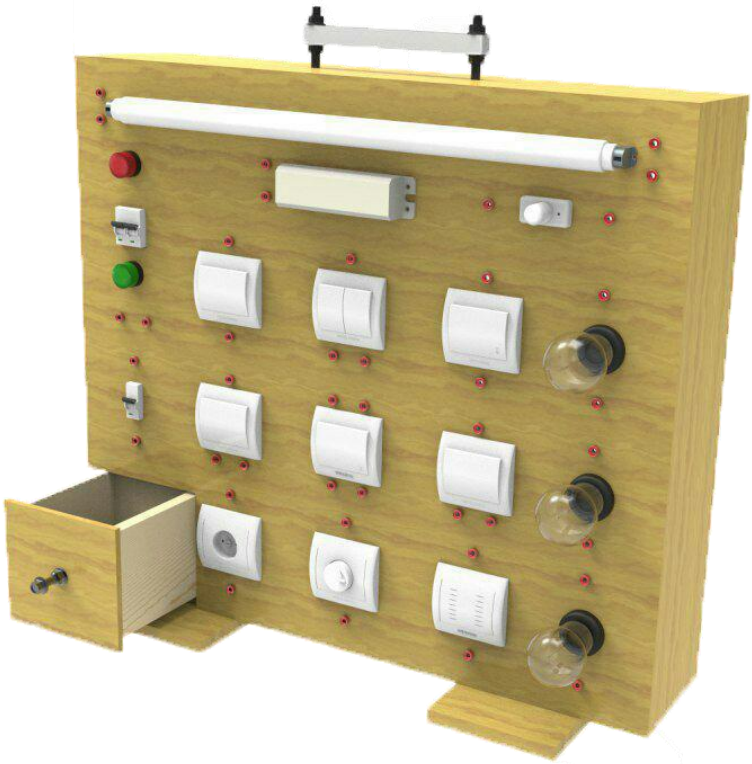

آموزش برق جلسه ۵

مدار تبدیل

نام کلید ها	کلید تبدیل
کاربرد	روشن و خاموش کردن یک یا چند مصرف کننده از دونقطه
شمای فنی (ساده)	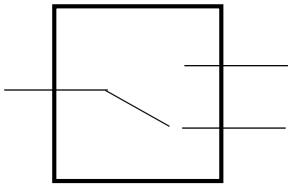
شکل ظاهری	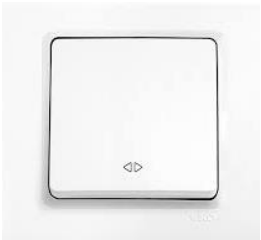 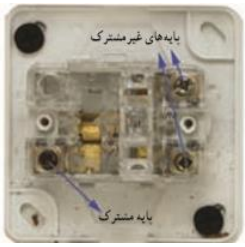
مدار تبدیل	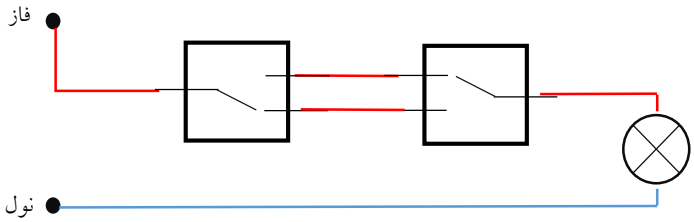

*مدار زیر را کامل کنید .

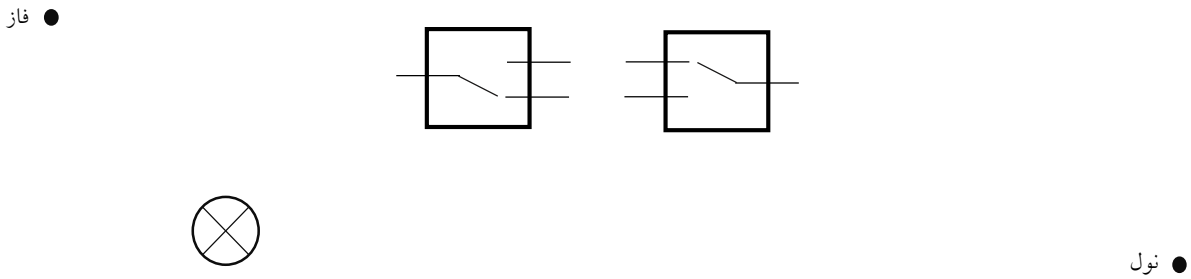

سوال چالشی: بااستفاده از کلید تبدیل ۲ مصرف کننده را روشن کنید.

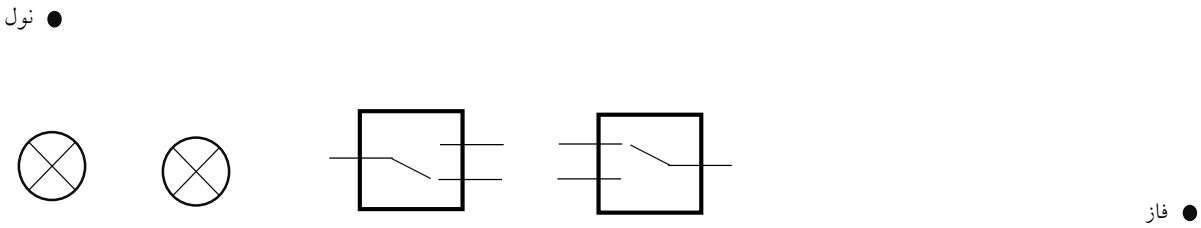