www.soall-emtehani.mihanblog.com پایگاه سوالات امتحانی

« به نام خدا »

درس ریاضی نام و نام خانوادگی: .....

پایه: اول دبستان دبستان : ..... مدت امتحان: ۵۰ دقیقه

۱ -

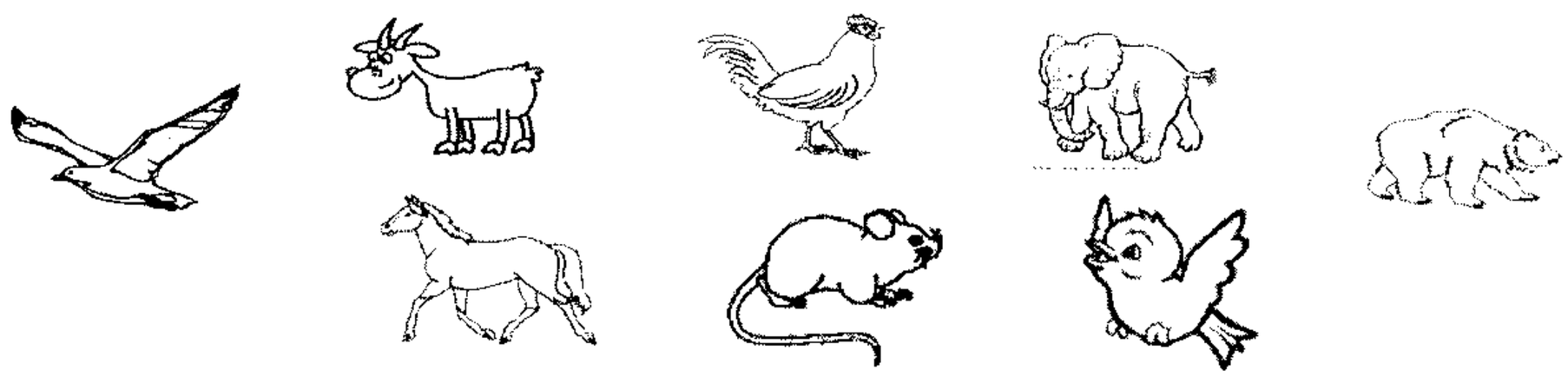

جانورانی که به سمت چپ نگاه می کنند را رنگ بزن.

۲-

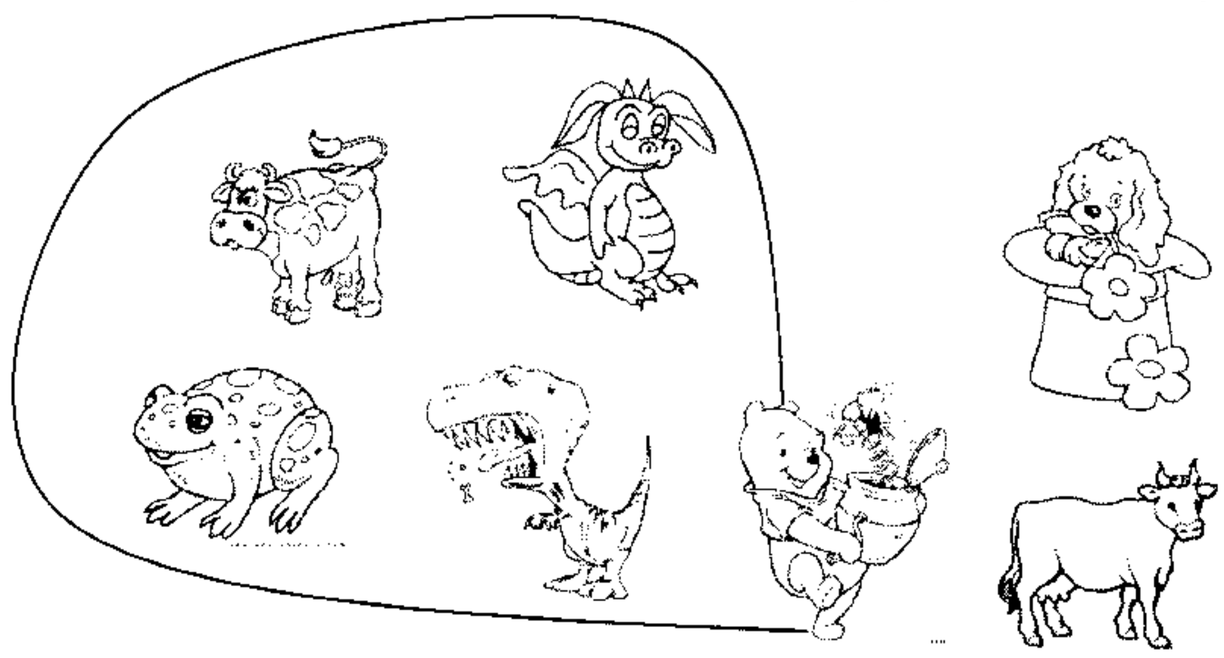

جانوران داخل خط بسته را رنگ بزن.

۳- علامت < = > بگذار.

۲	☐	۵	۰	☐	۱	۲	☐	۳	۰	☐	۴
۱	☐	۳	۵	☐	۵	۴	☐	۴	۳	☐	3
									۵	☐	۴

۴-

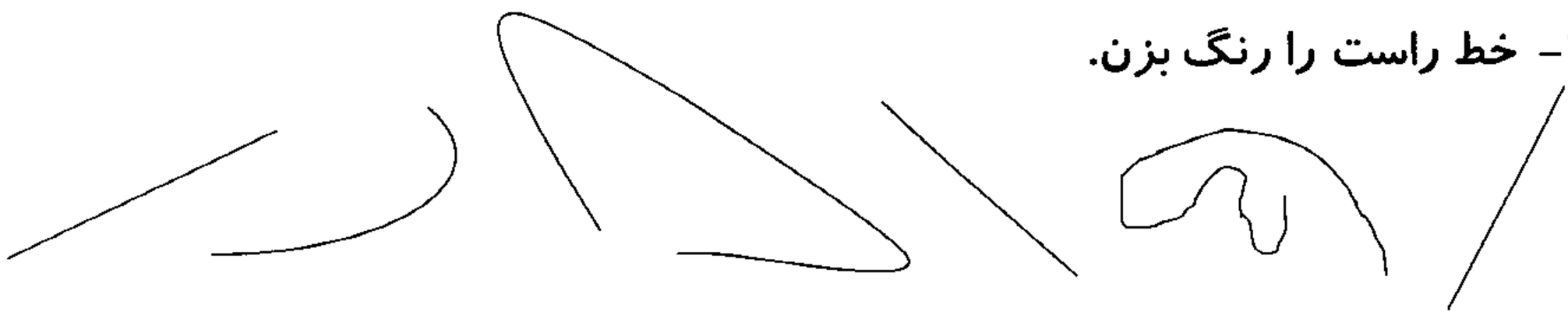

خط راست را رنگ بزن.

۵-

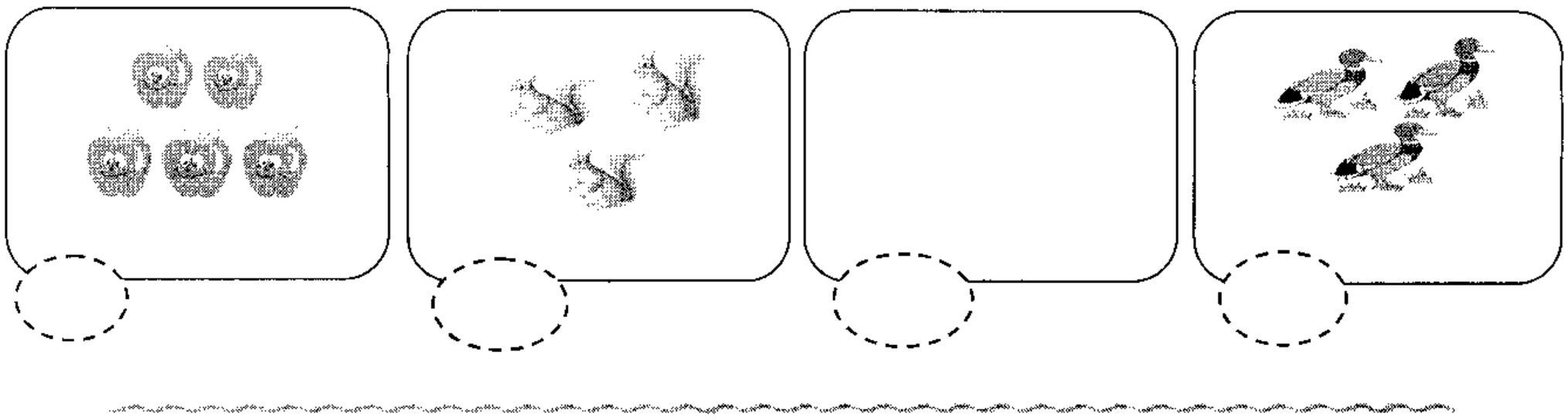

عدد هر دسته را بنویس.

۶-

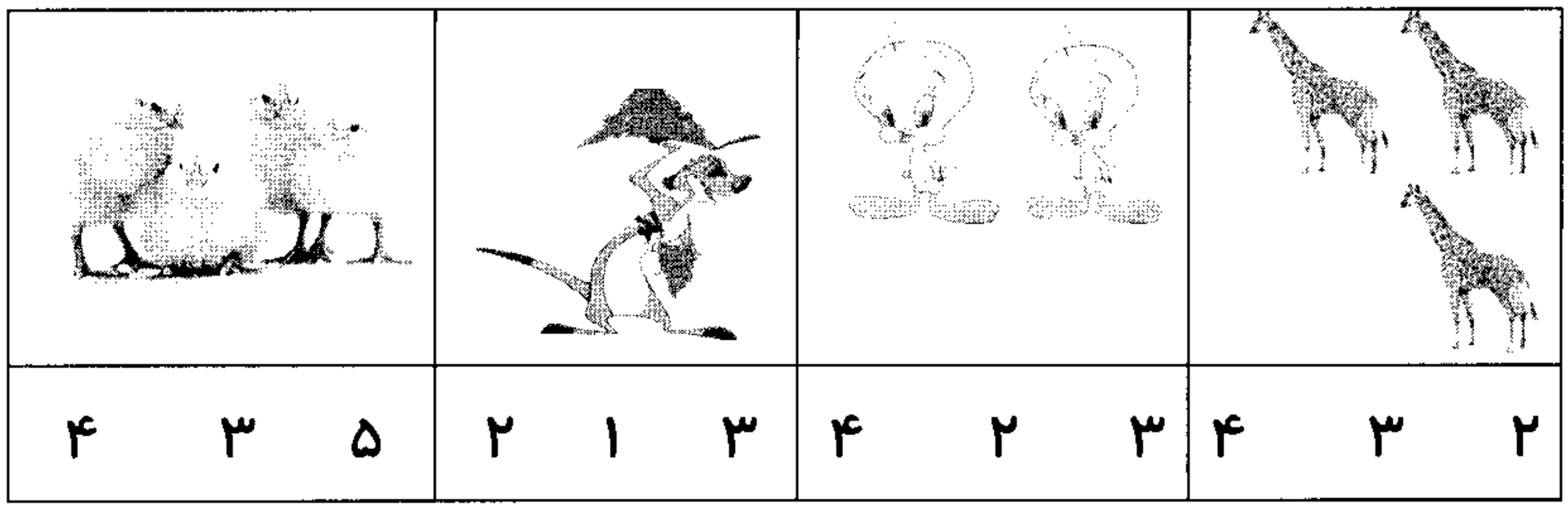

دور عدد مناسب خط بکش.

۲ ۳ ۴	۳ ۲ ۴	۳ ۱ ۲	۵ ۳ ۴

۷- جمع های زیر را انجام بده.

۲+۰=	۰+۳=	۱+۳=	۲+۳=	۱+۴=	۰+۵=

باز خورد آموزگار: