www.soall-emtehani.mihanblog.com پایگاه سوالات امتحانی

نام : .....

نام خانوادگی : .....

کلاس : .....

به نام خدا

ارزشیابی مستمر

ریاضی اول دبستان

۱۱

نوبت دوم

آبان ۸۸

صفحات: ۱ تا ۵۰

۱ در سمت راست شکل، ۵ تا گردو و در سمت چپِ آن، ۲ تا گل بکش.

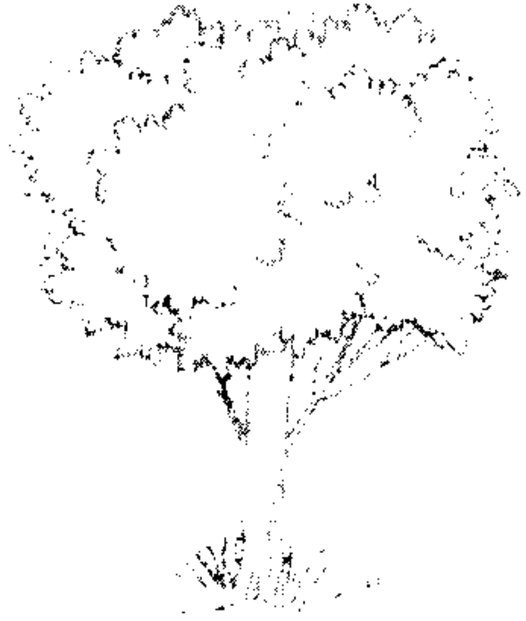

۲ داخل خطّ بسته، یک گردی و روی خطّ بسته، یک چهارگوش بکش.

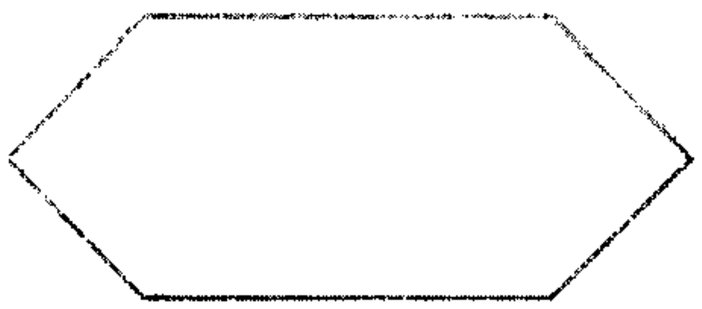

۳ عدد هر دسته را بنویس.

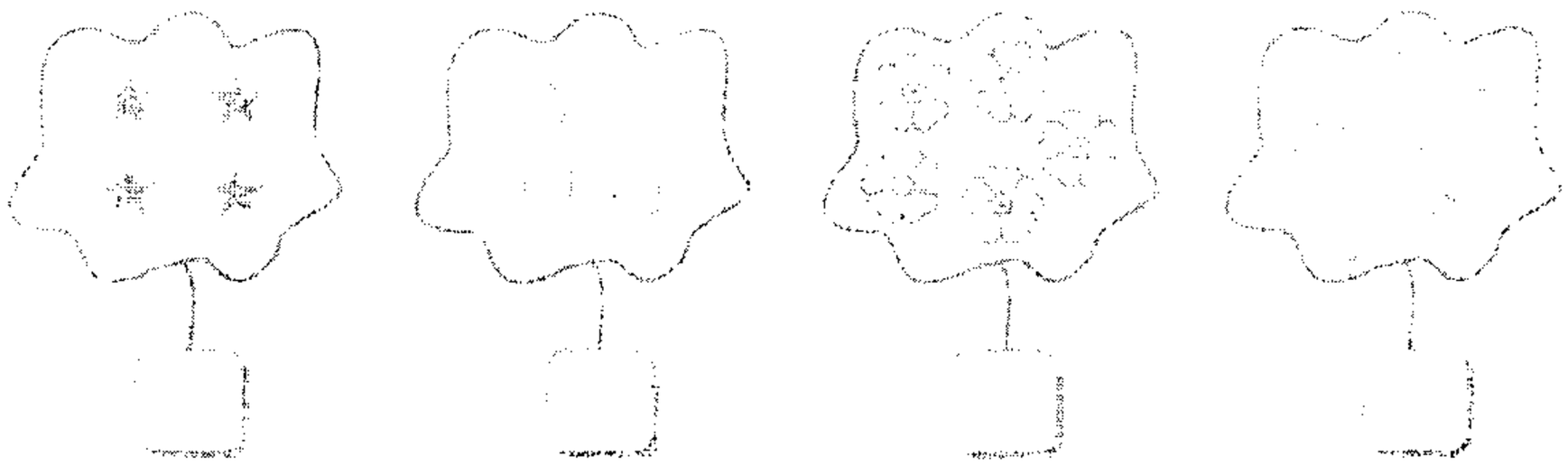

۴ روی عددی که مناسب نیست، علامت × بزن.

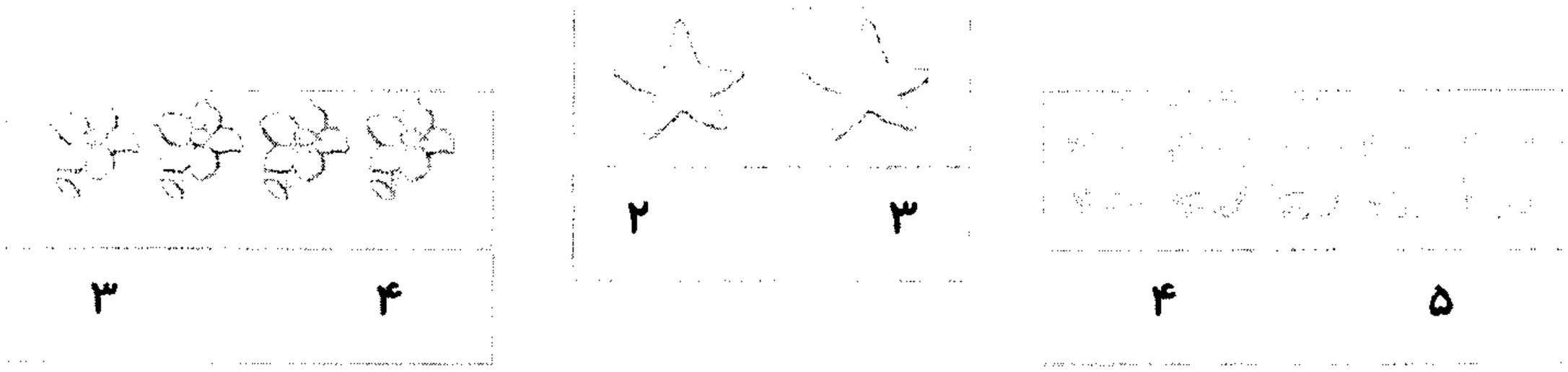

۵ همان‌قدر که در خط بسته، برگ می‌بینی، از چیزهای مثل هم جدا کن و دور آن‌ها، خطّ بسته بکش.

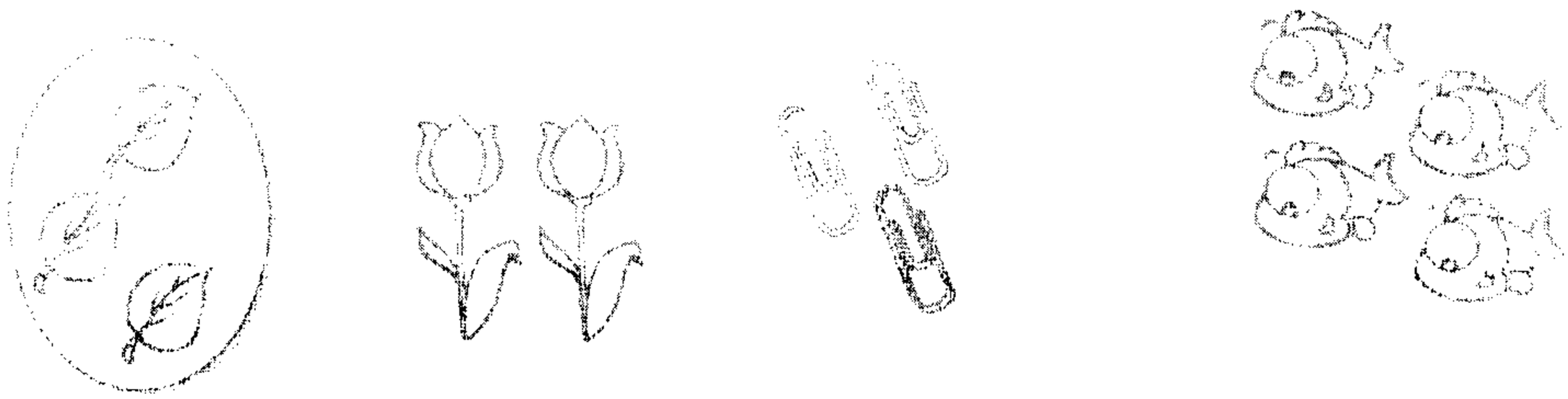

۶ عدد هر دسته را به شکل مربوط به آن وصل کن.

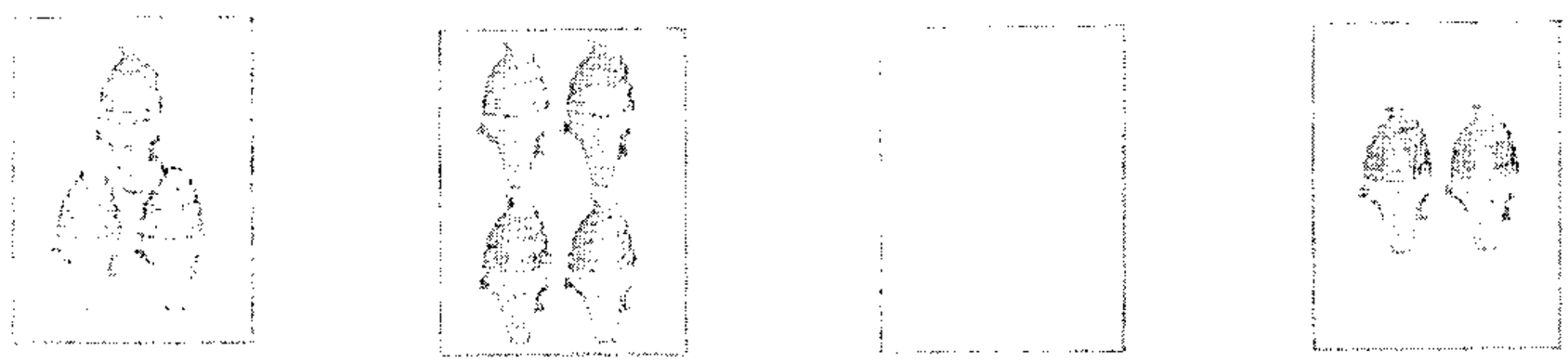

۴ ۲ ۳ ۵

۷ شکل‌های مثل هم را داخل خطّ بسته بگذار.

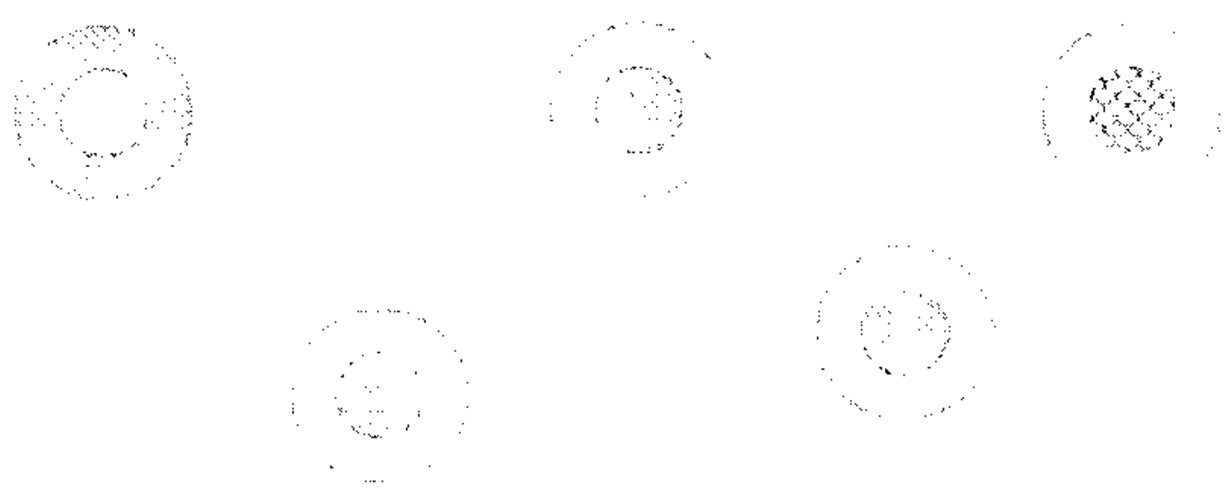

۸ به اندازه‌ی هر عدد، از شکل‌های بالای آن جدا کن.

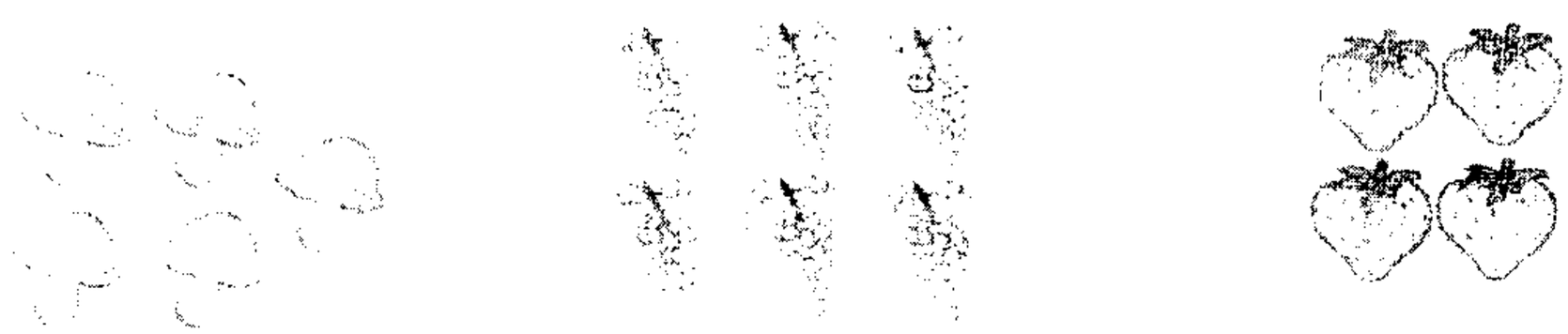

۲ ۴ ۳

۹ با توجّه به عددها، شکل‌های هر دسته را بکش.

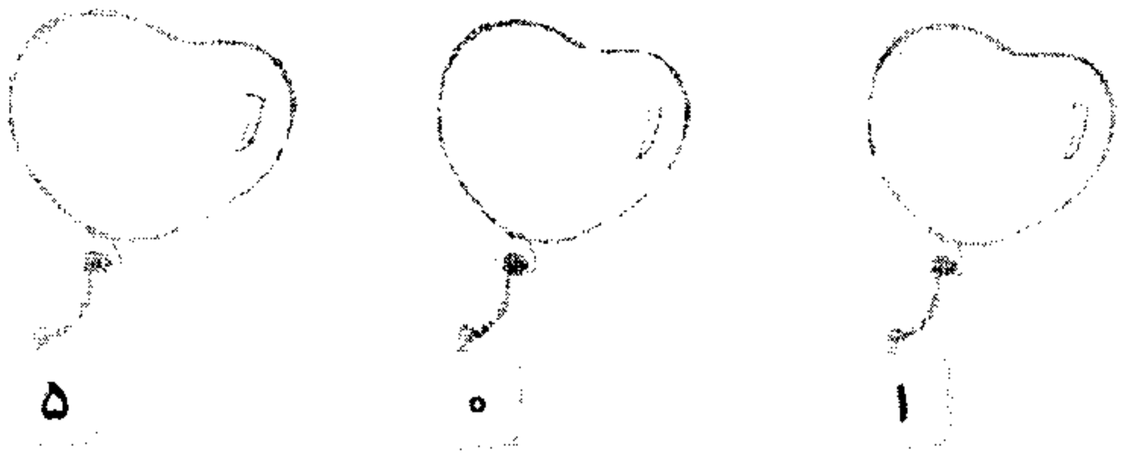

۱۰ عددهای نوشته نشده را بنویس.

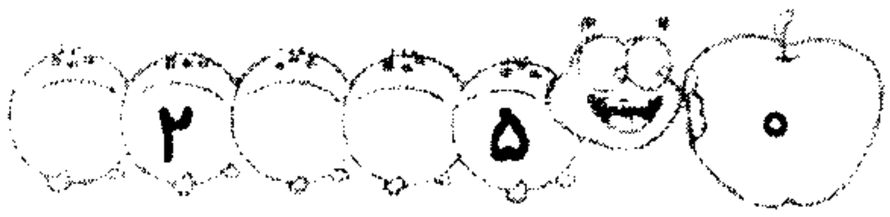

۱۱ دور دسته‌ی کم‌تر را خط بکش و در دو طرف علامت > عددهای مناسب بنویس.

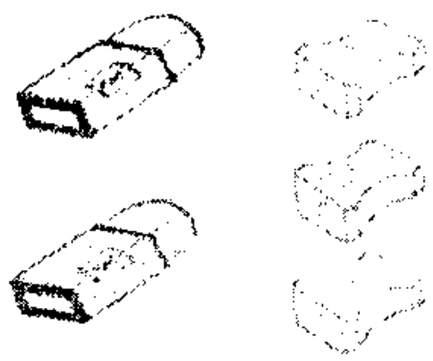

..... < .....

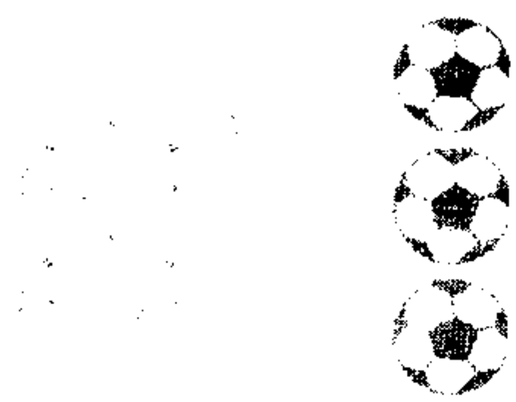

..... < .....

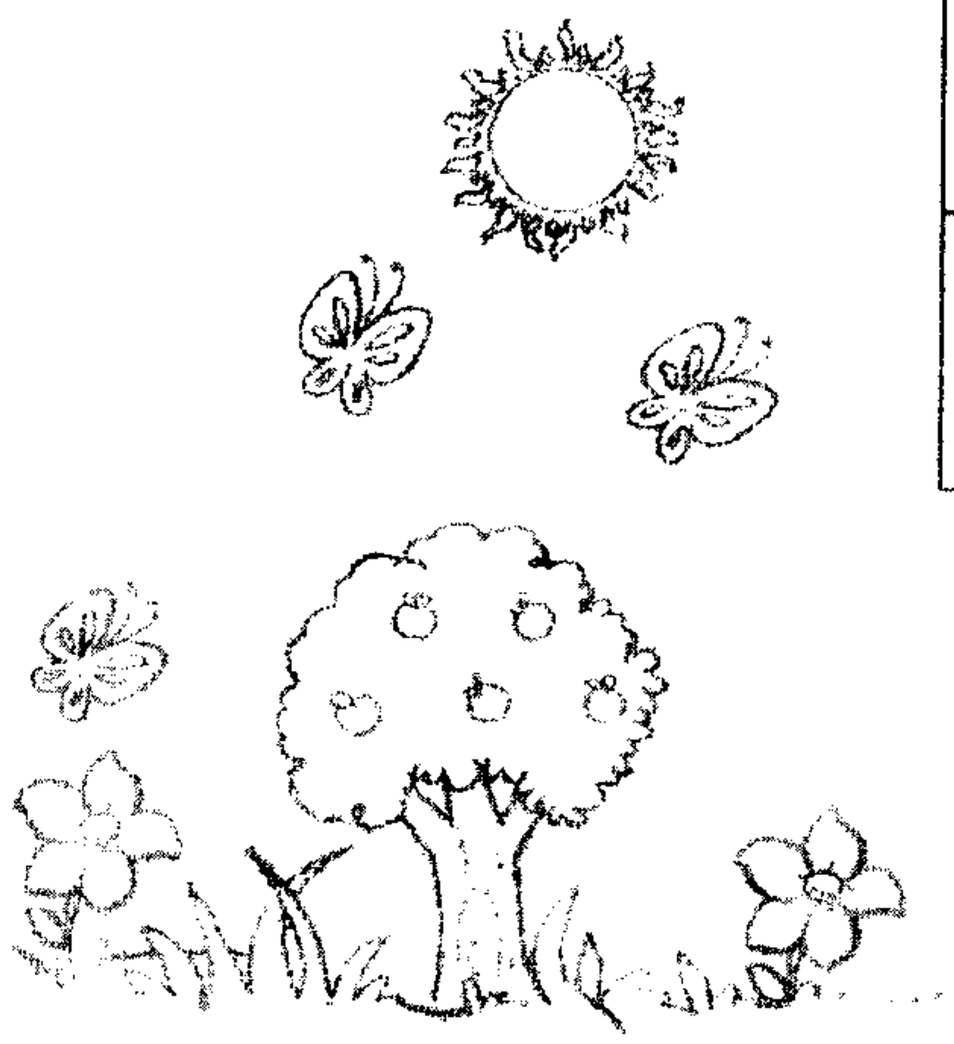

۱۲ به منظره توجّه کن و عدد مناسب هر شکل را در جدول بنویس.

☐ نیازمند تلاش بیش‌تر ☐ متوسط ☐ خوب ☐ عالی