به نام خدای توانا | نام من ..... | مدرسه ی رازی

آزمون ریاضی اول ۱ | پایه اول جلد ۱ | تاریخ: .....

درهر دسته همان قدر شکل که در سمت چپ می بینی در سمت راست بکش .وعدد وعلامت مناسب بگذار.

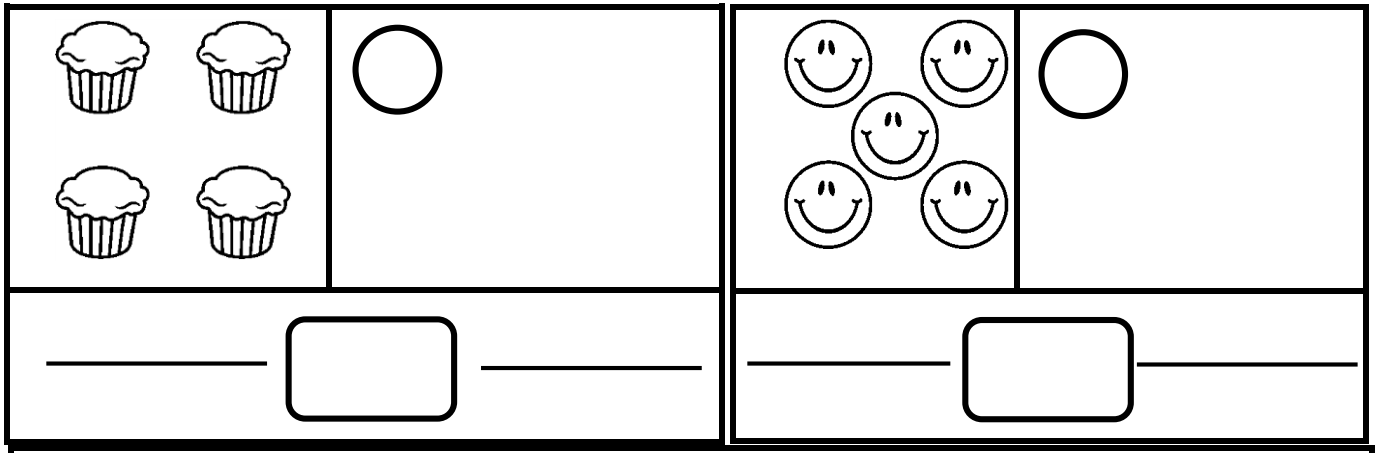

دسته هایی که تعدادشان با هم برابر است، به هم وصل کن .

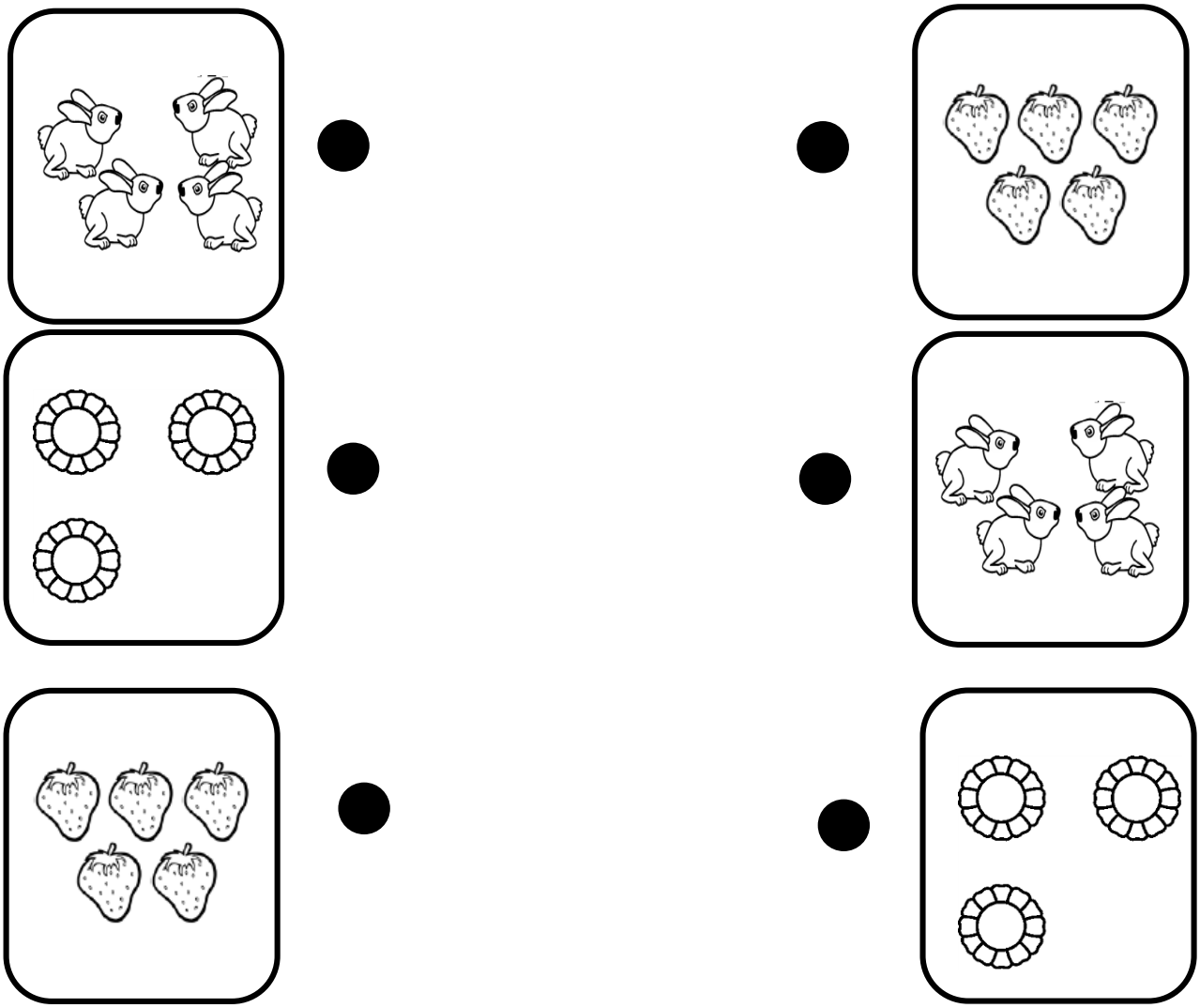

بین دو عدد علامت مناسب بگذار.

۳.....۳ ۲.....۲ ۵ ..... ۵

به تعداد اعداد داده شده شکل بکش .

۰ ۴ ۵

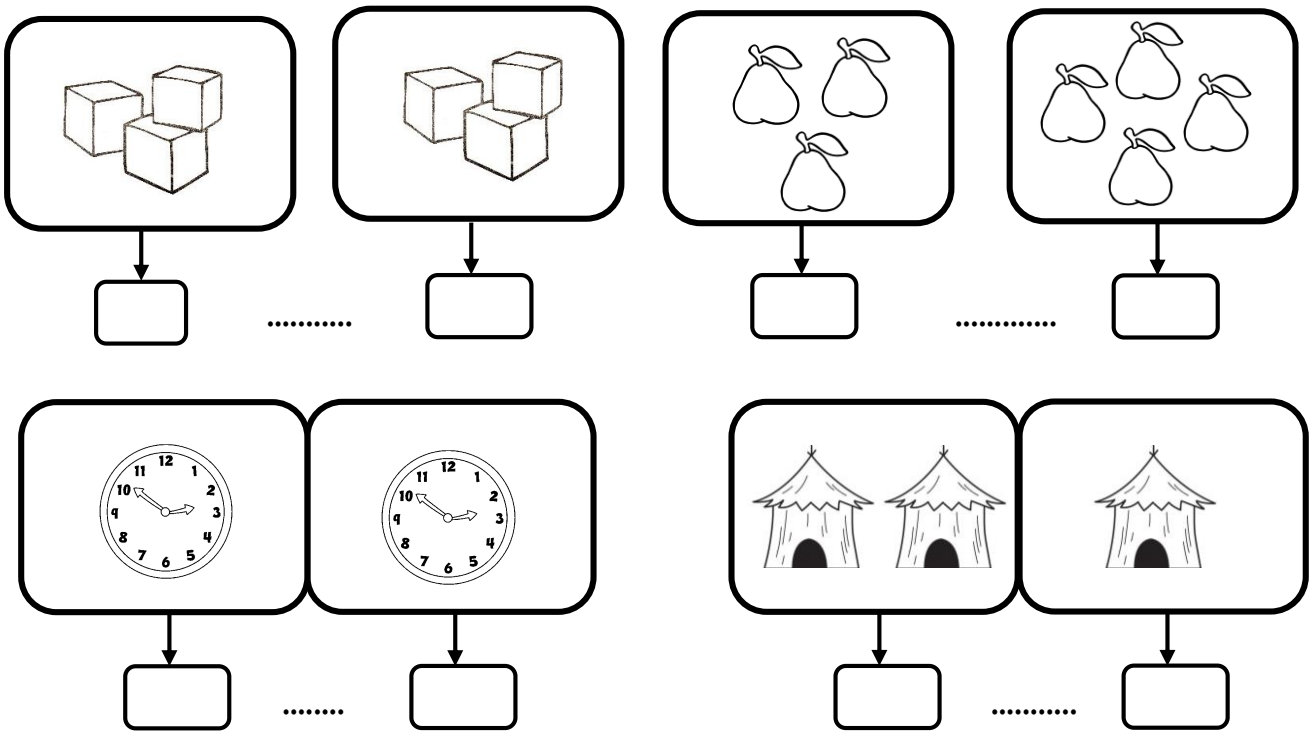

عدد هر دسته را بنویس و بین دو عدد علامت مناسب بگذار.