گروه آموزشی
ساغر
www.sagharedu.ir
@sagharedu

جمهوری اسلامی ایران

وزارت آموزش و پرورش

اداره کل آموزش و پرورش استان یزد

دفترچه سوالات آزمون

ورود به دبیرستان های نمونه دولتی دوره اول

سال تحصیلی ۹۷-۹۶

مدت پاسخگویی : ۱۰۰ دقیقه	تعداد سوال : ۸۰
نام و نام خانوادگی داوطلب :	شماره داوطلبی :

مواد امتحانی	تعداد سوال	از شماره	تا شماره
آموزش قرآن و هدیه های آسمان	۱۰	۱	۱۰
فارسی(مهارت های خواندن و نوشتن)	۲۰	۱۱	۳۰
مطالعات اجتماعی	۱۰	۳۱	۴۰
علوم تجربی	۲۰	۴۱	۶۰
ریاضی	۲۰	۶۱	۸۰

تاریخ برگزاری آزمون : روز جمعه ۹۶/۴/۹ ساعت شروع آزمون : ۹ صبح

توجه:

۱- صحیح ترین جواب هر سوال را انتخاب و گزینه ی مورد نظر را در پاسخ نامه با مداد مشکی نرم به صورت کامل سیاه کنید.

۲- به ازای هر پاسخ صحیح، ۳ امتیاز مثبت و به ازای هر پاسخ غلط، ۱ امتیاز منفی برای داوطلب در نظر گرفته می شود.

۳- برای سوالات بدون پاسخ، امتیازی در نظر گرفته نخواهد شد.

۴- اگر داوطلبی در هر سوال بیش از یک گزینه را علامت بزند یک امتیاز منفی برای او محاسبه می شود.

۵- اگر احتمالاً جابه ای را در پاسخنامه سیاه نمودید باید به طور کامل آن را پاک کنید.

Scanned by CamScanner

آموزش قرآن و هدیه های آسمان

۱- همه ی آیات زیر در مورد صفات خداوند می باشد به جز ...

۱) إنَّ اللهَ تَوابٌ رَحیم
۲) إجْتَنِبوا کَثیراً مِنَ الظَّنِّ
۳) هُوَ اللهُ الْخالِقُ الْبارِئُ الْمُصَوِّرُ
۴) إنّا أرسَلناکَ شاهِداً و مُبَشِّراً وَ نَذیراً

۲- عبارت زیر معرّف چه کسانی می باشد ؟

« به فرمان الهی و با آگاهی از آموزه های دین ، پس از پیامبر (ص) رهبری جامعه ی اسلامی را بر عهده می گیرند . »

۱) امامان
۲) ولی فقیه زمان
۳) عالمان دینی
۴) مجتهدان

۳- خداوند چگونه بر مسلمانان منّت گذاشته است ؟ (با توجه به آیه ی شریفه ی ۱۶۴ سوره ی مبارکه ی آل عمران)

۱) با فرستادن امامان
۲) با دادن نعمت های زیاد
۳) با نازل کردن قرآن
۴) با فرستادن پیامبران

۴- مفهوم کدام یک از آیه های زیر با بقیه فرق دارد ؟

۱) قُلْ لا أسئَلُکُمْ عَلَیهِ أجْراً إلّا الْمَوَدَّةَ فِی الْقُرْبی
۲) لا یَتَّخِذِ الْمُؤْمِنونَ الْکافِرینَ أوْلِیاءَ
۳) قُلْ إنْ کُنْتُمْ تُحِبّونَ اللهَ فَاتَّبِعونی
۴) إنَّما الْمُؤْمِنونَ إخوَةٌ

۵- برای عجستم کردن « قیامت » در ذهن دوست شما که مفهوم قیامت را درک نمی کند ، کدام آیه ی زیر مناسب می باشد ؟

۱) اِذا رَأیتُمُ الرّیحَ فَاذْکُروا ذِکْرَ الْفُتور
۲) وَاتَّقوا اللهَ لَعَلَّکُمْ تُرْحَمون
۳) فَأقیموا الصَّلاةَ و آتوا الزَّکاة
۴) أأنْتُمْ أشَدُّ خَلْقاً أمِ السَّماءُ بَناها

۶- در مورد شخصی که برای انجام مأموریت یک هفته ای در ماه مبارک رمضان از استان یزد به شهر شیراز رفته ، کدام مورد صحیح نمی باشد ؟

۱) روزه های او صحیح نیست .
۲) لازم است نمازهای مغرب را کامل بخواند .
۳) قضای آن روزه ها را بعد از ماه مبارک رمضان نباید بگیرد .
۴) لازم است نمازهای عشاء را دو رکعت بخواند .

۷- این سخن از چه کسی و خطاب به چه کسی می باشد ؟

« هنگامی که به منزل بازگشتی فلان کتاب را باز کن ، فلان صفحه و فلان سطر را بخوان . »

۱) حضرت امام رضا (ع) خطاب به شاه چراغ
۲) حضرت امام هادی (ع) خطاب به عبد العظیم حسنی
۳) حضرت امام زمان (عج) خطاب به علامه حلّی
۴) حضرت امام موسی کاظم (ع) خطاب به صفوان

۸- کدام آیه به آداب معاشرت اشاره نمی کند ؟

۱) لا یَغْتَبْ بَعْضُکُمْ بَعْضاً
۲) وَ لا تَلْمِزوا أنْفُسَکُم
۳) لا یَسْخَرْ قَومٌ مِن قَوم
۴) إنَّ اللهَ تَوّابٌ رَحیم

گروه آموزشی
ساغر
www.sagharedu.ir
@sagharedu
Scanned by CamScanner

آموزش قرآن و هدیه های آسمان

۹- حضرت معصومه (س) برای دیدار با ..... از ..... عازم ..... شد.

۱) پدرش حضرت امام موسی کاظم (ع) – مکه – قم
۲) پدرش حضرت امام موسی کاظم (ع) – مدینه – خراسان
۳) برادرش حضرت امام رضا (ع) – مکه – قم
۴) برادرش حضرت امام رضا (ع) – مدینه – خراسان

۱۰- رسول خدا (ص) رابطه ی بین دانش و پرسش را چگونه بیان می کنند ؟

۱) دانش مانند پرسش ، گنجینه است .
۲) پرسش گنجینه و دانش کلید آن است .
۳) دانش گنجینه و پرسش کلید آن است .
۴) پرسش و دانش هم گنجینه و هم کلید هستند .

فارسی (مهارت های خواندن و نوشتن)

۱۱- معنای کلمات « لاف زدن ، مستمع ، هیمه ، مرغزار » به ترتیب عبارتند از :

۱) دعوا کردن ، شنونده ، هیزم ، پرنده ی آواز خوان
۲) گفتار بیهوده ، شنونده ، هیزم ، پرنده ی آواز خوان
۳) گزافه گویی ، شنونده ، چوب خشک ، چمنزار
۴) دعواکردن ، شنیدن ، چوب خشک ، چمنزار

۱۲- در کدام گزینه حرف « را » نشانه ی مفعول است ؟

۱) بزرگمهر را گفتند
۲) ..... و مردم ، راست گویان را دوست دارند .
۳) از بدان دور باشید که بد کننده را زندگانی کوتاه باشد .
۴) ما را یادگاری ده از علم خویش

۱۳- تعداد جملات کدام گزینه با تعداد جملات بیت زیر یکسان است ؟

« خندید بر او شعله که از دست که نالی ناچیزی تو گرد بدین گونه تو را خوار »

۱) سعدیا مرد نکونام نمیرد هرگز مرده آن است که نامش به نکویی نبرند
۲) خدایا جهان پادشاهی تو راست ز ما خدمت آید خدایی تو راست
۳) آب از چه همه زلال خیزد از خورش پر مذلل خیزد
۴) همه راستی کن که از راستی نیاید به کار اندرون کاستی

۱۴- کدام گزینه از کاربردهای علامت سؤال می باشد ؟

۱) تاکید
۲) استهزا
۳) تعجب
۴) توقف در خواندن

۱۵- در کدام گزینه همه ی ترکیب ها وصفی می باشند ؟

۱) کمر زرین – آتش انبار – خان هفتم
۲) بخر دنیا – راز زندگی – داور دادگر
۳) رنج سنگین – بزرگمهر حکیم – دولت ایران
۴) عامل پیوستگی – بیابانی سخت – دیوانه ی سرگردان

۱۶- کدام عبارت نادرست است ؟

۱) هنگام نوشتن باید از تکرار بیرهیزیم و ساده و خوانا بنویسیم .
۲) مقدمه ی خوب نوشتن ، بهره گیری از حواس پنجگانه است .
۳) یادداشت کردن رویدادهای روزانه در بهتر نوشتن به ما کمک می کند .
۴) مقایسه یکی از راه های تمرین در نوشتن است ، در مقایسه تنها بیان تفاوت های دو چیز است .

گروه آموزشی ساغر
www.sagharedu.ir
@sagharedu

فارسی (مهارت های خواندن و نوشتن)

۱۷- ارتباط کدام گزینه به درستی رعایت نشده است ؟

۱) انوار سهیلی – واعظ کاشفی
۲) قابوس نامه – عنصرالمعالی کیکاووس
۳) فتوت نامه – واعظ کاشفی
۴) سیاست نامه – خواجه نصیر الدین طوسی

۱۸- در کدام یک از ابیات زیر به طور همزمان آرایه ی تشبیه و جاندار پنداری به کار رفته است ؟

۱) برگ درختان سبز در نظر هوشیار / هر ورقش دفتری است معرفت کردگار
۲) دریالی ! به وسعت دریاست نام تو / تاریخ در تلفظ نام تو الکن است
۳) ز هر بد ، تویی بندگان را پناه / تو نادی مرا ، گردی و دستگاه
۴) گه درختش نام شد ، گه آفتاب / گاه بحرش نام شد ، گاهی سحاب

۱۹- قالب شعری کدام گزینه با بقیه متفاوت است ؟

۱) سخن ، سروده ی نظامی
۲) میوه ی هنر ، سروده ی پروین اعتصامی
۳) ای مادر عزیز ، سروده ی ابوالقاسم حالت
۴) همه از خاک پاک ایرانیم ، سروده ی ایرج میرزا

۲۰- با توجه به مراحل نبردهای رستم ، کدام گزینه نادرست است ؟

۱) بینداخت چون باد ، خم کمند / سر جادو آورد ناگه به بند (خان چهارم)
۲) خروشید و جوشید و برکند خاک / ز شستش زمین شد همه چاک چاک (خان سوم)
۳) سر و گوش بگرفت و یالش دلیر / سر از تن بکندش به کردار شیر (خان پنجم)
۴) میانش به خنجر به دو نیم کرد / دل جادوان زو پر از بیم کرد (خان چهارم)

۲۱- در جاهای خالی چه علامت نگارشی قرار می گیرد ؟

« صدای کوفتن کوبه ی در مکتب آمد ☐ شیخ گفت ☐ کسی برود ، ببیند کیست ☐

۱) ، – : – ؟
۲) ، – : – ،
۳) ، – ، – ؟
۴) ، – : – ؟

۲۲- نهاد در جمله ی « سومین روز هفته ، دوشنبه است » کدام است ؟

۱) سومین روز هفته
۲) روز
۳) هفته
۴) دوشنبه

۲۳- نقش دستوری کلمات مشخص شده در کدام گزینه آمده است ؟

« وصیّت کنم شما را که خدای ، عزّوجل به یگانگی شناسید و وی را اطاعت دارید . »

۱) متمم – مفعول
۲) مفعول – متمم
۳) متمم – متمم
۴) مفعول – مفعول

۲۴- در کدام گزینه غلط املایی بیشتری وجود دارد ؟

۱) سخنان مهمل و گزاف نگوید که در چشم مردم سبک شود .
۲) ربهانه از معلم و بچه ها اجازه خواست و از جای خود برخواست .
۳) حکما و علما گفتند : ما را از علم خیش بهره دادی و دریغ نکردی .
۴) رستم پس از پشت سر گذاشتن هفت خان از خدا سپاس گزاری کرد .

گروه آموزشی
ساغر
www.sagharedu.ir
@sagharedu

فارسی (مهارت های خواندن و نوشتن)

۲۵- کدام یک از گزینه ها از نظر مفهوم با بقیّه متفاوت است ؟

۱) سخن گفتن کز ز بیچارگی است .
۲) به گیتی به از راستی پیشه نیست
۳) کم گوی و گزیده گوی چون دُر
۴) مکن دوستی با دروغ آزمای

۲۶- در کدام یک از گزینه های زیر ارتباط کلمه ها به درستی مشخص نشده است ؟

۱) زینت (آرایش) – زرق (زرقا) – فراز (فرود) (هم معنی – مفرد و جمع – متضاد)
۲) حکما (حکیم) – مذلّت (پستی) – حرمت (حرم) (جمع و مفرد – هم معنی – هم خانواده)
۳) ایل (ایلات) – توده (تپه) – جوامع (جمع) (مفرد و جمع) – هم معنی – هم خانواده)
۴) حاجت (احتیاج) – صیف (شتا) – آفاق (افق) (هم خانواده – متضاد – جمع و مفرد)

۲۷- با توجه به کتاب « فتوّت نامه » سه مورد از آداب نظم خوانی به ترتیب کدام است ؟

۱) آهنگین خواندن – دل نشین کردن کلام – تشریح ابیات
۲) آهنگین خواندن – تشریح ابیات – دل نشین کردن کلام
۳) شرح ابیات – آهنگین خواندن – دل نشین کردن کلام
۴) دل نشین کردن کلام – شرح ابیات – موزون کردن

۲۸ - معنی جمله ی « برادر نیز ، دوست به » در کدام گزینه آمده است ؟

۱) برادر همانند دوست است
۲) برادر از دوست بهتر است
۳) برادر هم بهتر است مانند دوست باشد
۴) دوست بهتر است مانند برادر باشد

۲۹- کدام بیت زیر اشاره به شب زنده داری حضرت علی (ع) ندارد ؟

۱) شب ز اسرار علی آگاه است
۲) شب شنفته است مناجات علی
۳) شبروان ، مست ولای تو علی
۴) فجر تا سینه ی آفاق شکافت
دل شب ، محرم سرّ الله است
جوشش چشمه ی عشق ازلی
جان عالم به فدای تو علی
چشم بیدار علی ، خفته نیافت

۳۰- کدام یک از کتاب های زیر به نثر نیست ؟

۱) قابوس نامه ۲) کیمیای سعادت ۳) گلشن راز ۴) سیاست نامه

مطالعات اجتماعی

۳۱- تصمیم گیری ، مراحلی دارد که باید انجام دهیم . یکی از مراحل آن این است که وقتی فهمیدیم ، راه حل های متفاوتی وجود دارد ، باید .....

۱) درباره ی آن خوب فکر کنیم و اطلاعاتی درباره ی آن جمع آوری کنیم .
۲) یکی از راه هایی که مورد توجه و علاقه ی ما است را به عنوان بهترین راه انتخاب کنیم .
۳) نتیجه ی هر انتخاب را پیش بینی و سپس بهترین راه را انتخاب کنیم .
۴) بهترین راه را انتخاب کنیم و در مورد آن با دیگران مشورت کنیم .

گروه آموزشی ساغر
www.sagharedu.ir
@sagharedu

مطالعات اجتماعی

۳۲- یکی از دانش آموزان کلاس ششم ، دلیل موفقیت یک کشاورز را طبق عوامل موثر در کشاورزی ، به ترتیب : « انسانی ، انسانی ، طبیعی و انسانی » طبقه بندی کرده است . کدام گزینه دلیل موفقیت این کشاورز را به درستی نشان می دهد ؟

۱) تهیه ی بذر مناسب ، بارش باران کافی ، مراقبت های کشاورز و استفاده از ماشین آلات کشاورزی

۲) مشورت با جهاد کشاورزی ، تهیه ی بذر مناسب ، بارش باران کافی و مراقبت های کشاورز

۳) خاک مناسب و حاصل خیز ، بارش باران کافی ، تهیه ی بذر مناسب و استفاده از ماشین آلات کشاورزی

۴) مشورت با جهاد کشاورزی ، تهیه ی بذر مناسب ، استفاده از ماشین آلات کشاورزی و خاک مناسب

۳۳- در مورد پراکندگی منابع نفت و گاز در ایران ، همه ی گزینه ها درست است به جز –

۱) بیشتر منابع نفتی ایران در غرب در استان کرمانشاه و در جنوب غرب کشور در استان خوزستان و خلیج فارس ذخیره شده است .

۲) بیشتر منابع گاز ایران از جنوب و شمال شرق کشور به دست می آید .

۳) میدان های نفتی مارین در اهواز و بی بی حکیمه و آغاجری از مهمترین میدان های نفتی ایران به حساب می آیند .

۴) منابع گاز صنوبه و کنگان در استان هرمزگان و سرخون در استان بوشهر قرار دارد .

۳۴- کدام یک از گزینه های زیر در تبدیل سرزمین ها ی اسلامی به کانون های علمی جهان ، نقش مهم تری داشتند ؟

۱) استفاده از دانش و فنون گذشته و گسترش آن ها در پرتو دین اسلام .

۲) گسترش دین اسلام در بین ملّت های مختلف و آداب و رسوم آن ها .

۳) گسترش دین اسلام در بین ملّت های مختلف و داد و ستد با آن ها .

۴) استفاده از دانش و فنون گذشته ی کشورها و فرهنگ های مختلف آن ها .

۳۵- همه ی گزینه های زیر ، ویژگی های مسجد امام (مسجد جامع عباسی) اصفهان را به درستی بیان می کنند ، به جز ... .

۱) نقاشی های معماری زیبایی که کار استاد رضا عباسی است در آن دیده می شود .

۲) برخی از کتیبه های این مسجد به قلم استاد علیرضا عباسی ، نوشته شده است .

۳) از شاهکارهای معماری اسلامی به شمار می رود و دارای چهار ایوان در چهار جهت جغرافیایی می باشد .

۴) داخل مناره ها یا گنبدسته های این مسجد ، پلکان های مارپیچ وجود دارد که از آن بالا می رفتند تا اذان بگویند .

۳۶- کدام یک از گزینه های زیر در مورد لباس های محلی ، به درستی بیان نشده است ؟

۱) لباس های محلی اقوام ایرانی بسیار زیبا است و امروزه این لباس ها بیشتر مورد استفاده قرار می گیرد .

۲) در قدیم هرکس از روی شکل لباس فرد دیگری می توانست حدس بزند که او اهل کدام منطقه ی ایران است .

۳) امروزه لباس های محلی اغلب در مراسم یا جشن های خاص پوشیده می شود .

۴) لباس های محلی را در موزه های مردم شناسی حفظ و نگهداری می کنند .

۳۷- در کدام گزینه تمامی رودهای ذکرشده به خلیج فارس می ریزد ؟

۱) رود شور ، رود مند ، رود سرباز

۲) رود جراحی ، رود کارون ، سفید رود

۳) رود کارون ، رود هندیجان ، رود هراز

۴) رود جراحی ، رود شور ، رود مند

۳۸- کدام گروه از پدیده های طبیعی زیر بخشی از مرزهای ایران را تشکیل می دهند ؟

۱) رود کارون ، ارتفاعات آرارات ، اروند رود

۲) خلیج فارس ، ارتفاعات آرارات ، رشته کوه البرز

۳) اروند رود ، ارتفاعات آرارات ، دریای خزر

۴) رود ارس ، ارتفاعات آرارات ، رود سرباز

گروه آموزشی ساغر
www.sagharedu.ir
@sagharedu
canner

۳۹- چند مورد از موارد بیان شده ی زیر به درستی بیان شده است ؟

الف) تجارت و بازرگانی باعث افزایش ثروت اروپاییان شد و شکل زندگی مردم را تغییر داد .

ب) پرتغالی ها و فرانسوی ها در کشف سرزمین های جدید ، پیشگام بودند .

ج) اروپاییان از طریق دریای مدیترانه و شمال آفریقا ، محصولاتی را از مسلمانان خریداری می کردند .

د) بیشتر نفوذ و دخالت بیگانگان در کشور ما در دوره ی حکومت های قاجاریه و پهلوی بوده است .

ه) به سرزمین هایی که استقلال سیاسی و اقتصادی نداشته باشند و تابع حکومت های دیگر باشند ، « استعمارگر » می گویند .

۱) دو ۲) سه ۳) چهار ۴) پنج

۴۰- با کدام گزینه می توان یک نمودار علت و معلولی ترسیم کرد ؟

۱) شکل گیری تازه ی ارتش و حمایت از مردم فلسطین (علّت) ← حمله ی نظامی عراق به ایران (معلول)

۲) شکل گیری تازه ی ارتش و قطع منافع استعمارگران (علّت) ← مبارزه ی مردم فلسطین (معلول)

۳) قطع منافع استعمارگران و شکل گیری سپاه پاسداران (علّت) ← حمایت از مردم فلسطین (معلول)

۴) قطع منافع استعمارگران و ارتش درحال تجهیز شدن (علّت) ← حمله ی نظامی عراق به ایران (معلول)

علوم تجربی

۴۱- اگر خواسته باشیم پیش بینی زیر را آزمایش کنیم ، به ترتیب چه چیزی را باید تغییر دهیم و کدام مورد را باید ثابت نگه داریم ؟

« هر اندازه تپه بزرگتر باشد ، عمق گودال ایجاد شده در اثر برخورد با خاک بیش تر خواهد بود . »

۱) اندازه ی تپه – عمق گودال ۲) اندازه ی تپه – نوع خاک

۳) عمق گودال – ارتفاع ۴) ارتفاع – نوع خاک

۴۲- کدام دسته از مواد زیر طبیعی هستند ؟

۱) فلز آهن ، پوکه معدنی ۲) چرم ، اسیدهای خوراکی

۳) طلا ، سنگ پا ۴) آجر ، لاستیک

۴۳- کدام گزینه درست است ؟

۱) افزایش مصرف سوخت های فسیلی و فعالیت های صنعتی موجب کاهش دمای زمین می شود .

۲) حفره های زیاد پوکه معدنی باعث عبور زیاد صدا در کف طبقات ساختمان می شود .

۳) نمر گازخانه ی کاشف سازی برای تجزیه ی برخی ناخالصی ها و از بین بردن بقایای موجودات در تنه ی درختان از بازها استفاده می شود .

۴) فلزات سخت ترین مواد هستند و چیزی روی آن ها خط نمی اندازد .

گروه آموزشی
ساغر
www.sagharedu.ir
@sagharedu

۴۴-

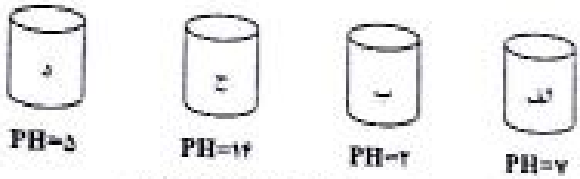

در شکل زیر ۴ ماده با مقدار PH (پی اچ) مشخص نشان داده شده است .کدام جمله درباره ی ویژگی آن ها درست است؟

۱) برای رنگ بری بهتر با آب اکسیژنه می توان از دو ماده ی « ب » و « د » استفاده کرد .
۲) اگر غلظت دو ماده ی « ج » و « د » یکسان باشد ، بعد از مخلوط شدن ، اثر یکدیگر را خنثی می کنند .
۳) اگر خرده های سنگ مرمر را در این ۴ ظرف بریزیم ، سرعت واکنش در ظرف « ج » بیشتر از بقیه است .
۴) تغییر رنگ کاغذ PH (پی اچ) در ظرف « الف » بیشتر از ظرف های دیگر است .

۴۵- کدام گزینه درست نیست ؟

۱) چگالی مواد لایه : هسته > گوشته > پوسته
۲) سرعت امواج لرزه ای در : سنگ های رسوبی < سنگ های دگرگون شده < سنگ های آذرین
۳) ضخامت پوسته در : دشت ها < جنگل ها < ساحل اقیانوس
۴) دما نسبت به نقطه ی ذوب در : هسته ی بیرونی < هسته ی درونی < گوشته

۴۶- کدام عبارت مفهوم درست تری را بیان می کند ؟
۱) بر اساس ترکیب شیمیایی و جنس مواد تشکیل دهنده ، لایه های درونی زمین به ۵ بخش تقسیم می شود .
۲) خمیرکره بخشی از گوشته ی بالایی است که مشخصاً بیشتر زمین لرزه ها مربوط به این بخش است .
۳) دانشمندان از مواد مذاب خروجی دهانه ی آتشفشان پی به مایع بودن مواد هسته ی خارجی زمین می برند .
۴) علت تفاوت حالت ماده در بخش هسته ی خارجی و هسته ی داخلی زمین مربوط به جنس مواد تشکیل دهنده ی آن است .

۴۷- کدام یک از موارد زیر از اقدامات هنگام وقوع زمین لرزه نیست ؟

۱) حفظ خونسردی
۲) پناه گیری مناسب
۳) کمک به افراد کم توان
۴) توجه به هشدار و پیام های مسئولین

۴۸- صحیح ترین گزینه در مورد آتش فشان ها کدام است ؟
۱) دماوند آتش فشان خاموش و تفتان آتش فشان نیمه فعال است .
۲) بخار آب جزء مهم ترین گازهای خارج شده از دهانه آتش فشان است .
۳) آتش فشان زمانی اتفاق می افتد که مواد آتش فشانی داخل زمین شروع به جابجایی کند .
۴) به آتش فشان هایی که در حال حاضر مواد گازی از آن خارج می گردد ، آتش فشان فعال گفته می شود .

گروه آموزشی
ساغر
www.sagharedu.ir
@sagharedu

۴۹-

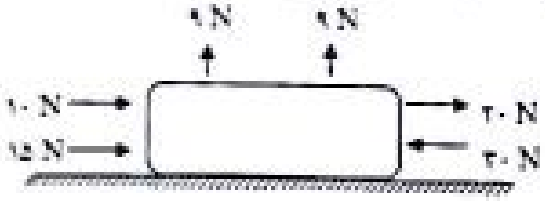

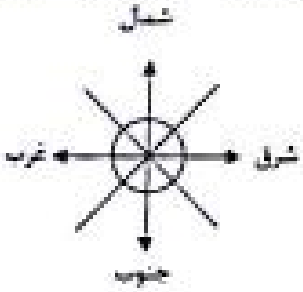

می دانید که نیروی گرانشی وارد بر جرم جسمی ۱۰۰۰ گرمی در سطح زمین ۹/۸ نیوتن است . با توجه به این مطلب ، اگر بر جسمی ۲ کیلوگرمی بر سطح زمین مطابق شکل نیرو وارد کنیم ، جسم به کدام سمت حرکت می کند ؟

۱) به سمت شرق
۲) به سمت شمال شرق
۳) به سمت غرب
۴) به سمت شمال غرب

۵۰- هنگامی که از تپه بالا می رویم ، جهت نیروی اصطکاک که از زمین به پای ما وارد می شود ، به کدام سمت است ؟

۱) به سمت پایین تپه
۲) به سمت مرکز زمین
۳) به سمت بیرون و عمود بر سطح تماس
۴) به سمت بالای تپه

۵۱-

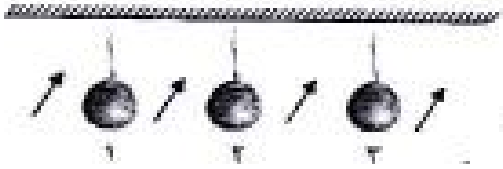

مطابق شکل ، در بین و اطراف بادکنک ها ، هم زمان به طور یکسان می دمیم . کدام یک از عبارت زیر درست است ؟
(توجه : جنس ، اندازه و میزان باد بادکنک ها یکسان بوده و جهت دمیدن ، با فلش نشان داده شده است)

۱) بادکنک ۲ ثابت و بادکنک های ۱ و ۳ به طرف بادکنک ۲ کشیده می شوند .
۲) بادکنک ۲ ثابت و بادکنک های ۱ و ۳ از بادکنک ۲ دور می شوند .
۳) هر سه بادکنک تقریباً در جای خود ثابت می مانند .
۴) بادکنک های ۱ و ۳ ثابت و بادکنک ۲ دائماً بین بادکنک های ۱ و ۳ حرکت می کند .

۵۲- اگر بخواهید برای متحرک سازی کاردستی خود از یک موتور الکتریکی و چند چرخ دنده استفاده کنید ، مجموعه ای که ساخته اید چگونه می تواند عمل کند ؟

۱) افزایش نیرو - کاهش زمان انجام کار - تغییر جهت نیرو
۲) افزایش انرژی - افزایش نیرو - افزایش سرعت و مسافت اثر نیرو
۳) کاهش انرژی - تغییر جهت نیرو - کاهش زمان انجام
۴) کاهش نیرو - افزایش انرژی - افزایش سرعت

۵۳-

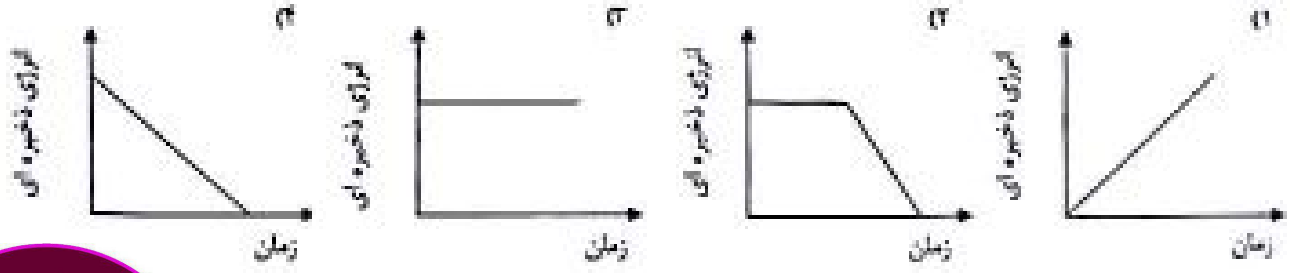

کدام نمودار انرژی ذخیره ای آبی که در پشت سد قرار دارد و ممکن است در هر لحظه به صورت آبشار فرو ریزد ، را به درستی نشان می دهد ؟

گروه آموزشی ساغر
www.sagharedu.ir
@sagharedu
canner

۵۴- ترتیب تبدیل انرژی که در شکل زیر نشان داده شده است ، چه چیزی را نشان می دهد ؟

انرژی شیمیایی ← انرژی حرارتی ← انرژی مکانیکی (با حرارت تلف شده)

۱) روشن شدن یک چراغ قوه
۲) سوختن یک شمع
۳) مصرف شدن برق برای کار کردن یخچال
۴) ماشین بنزینی روشن

۵۵- اندازه ی یک نمونه حدود ۰/۳ میلی متر است . برای اینکه بتوانیم تصویر این نمونه را در اندازه ی ۰/۶ سانتی متر مشاهده کنیم ، باید ..... .

۱) از میکروسکوپی با عدسی چشمی که بزرگنمایی آن ×۲۰ است استفاده کنیم .
۲) از ذره بین با بزرگنمایی ۲۰ برابر استفاده می کنیم .
۳) از میکروسکوپ با بزرگنمایی عدسی شیئی ۱۰۰ برابر استفاده می کنیم .
۴) با روش های ذکر شده در گزینه های ۱ و ۲ و ۳ این کار امکان پذیر نیست .

۵۶- مولکول ..... در گیاهان ، مسئول به دام انداختن انرژی و مولکول ..... در گیاه ، مسئول ذخیره ی انرژی است . ولی در جانوران ، مولکول ..... به آزادسازی انرژی کمک می کند .

۱) کلروفیل – نشاسته – اکسیژن
۲) کلروفیل – کربن دی اکسید – اکسیژن
۳) نشاسته – کلروفیل – قند (گلوکز)
۴) نشاسته – سبزینه – اکسیژن

۵۷- بخش خوراکی سیب زمینی در کدام قسمت گیاه ساخته می شود ؟

۱) برگ
۲) ساقه
۳) ریشه
۴) گل

۵۸- رابطه ی غذایی کدام گزینه با سایر گزینه ها متفاوت است ؟

۱) شته و مورچه
۲) باکتری های ویتامین ساز در روده ی انسان
۳) زنبور عسل و گل
۴) کرکس و شیر

۵۹-

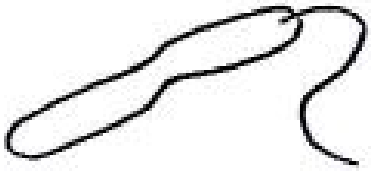

کدام گزینه در مورد شکل روبرو صحیح است ؟

۱) عامل میکروبی است که ناقل بیماری هاری است .
۲) میکروب سالک است که واگیر دار می باشد .
۳) میکروب وبا است که از راه آب و سبزی آلوده انتقال می یابد .
۴) باکتری مفید است که در روده ی انسان ویتامین تولید می کند .

۶۰- می دانید که اگر سموم بیماری عفونی (گلو درد چرکی) وارد خون شود ، می تواند به قلب آسیب برساند . در مرحله ای که میکروب عفونی از سد های دفاعی بدن عبور می کند ، کدام گزینه برای مبارزه با این میکروب بیگانه موثر است ؟

۱) گلبول های سفید خون
۲) آنتی بیوتیک ها
۳) ضد عفونی کننده ها
۴) واکسن

گروه آموزشی ساغر
www.sagharedu.ir
@sagharedu

۶۱- کدام گزینه صحیح است ؟

۱) عددی که بر ۳ بخش پذیر است حتماً بر ۹ هم بخش پذیر است .
۲) عددی که هم بر ۳ و هم بر ۶ بخش پذیر است حتماً بر ۱۸ هم بخش پذیر است .
۳) عددی که هم بر ۳ و هم بر ۵ بخش پذیر است حتماً بر ۱۵ هم بخش پذیر است .
۴) عددی که هم بر ۶ و هم بر ۲ بخش پذیر است حتماً بر ۱۲ هم بخش پذیر است .

۶۲- علی نصف پولش را کتاب و ربع بقیه ی پولش را خودکار و خمس بقیه ی پولش را دفتر خرید و در آخر کار ۲۷۰۰ تومان برایش باقی ماند . ثلث کل پول او چقدر است ؟

۱) ۹۰۰۰ تومان ۲) ۲۰۰۰ تومان ۳) ۱۰۰۰۰ تومان ۴) ۴۰۰۰۰ تومان

۶۳- اگر قرینه ی عدد ۶۰ را با (الف) و قرینه ی عدد ۶۰ را نسبت به ۲۰- با (ب) نشان دهیم ، فاصله ی (الف) و (ب) ، چند واحد خواهد بود ؟

۱) ۴۰ واحد ۲) ۶۰ واحد ۳) ۱۲۰ واحد ۴) ۱۴۰ واحد

۶۴- در شکل چندم از الگوی زیر ۸٪ از دایره های آن شکل رنگی است ؟

۱) ۲۵
۲) ۲۴
۳) ۵۰
۴) ۹۹

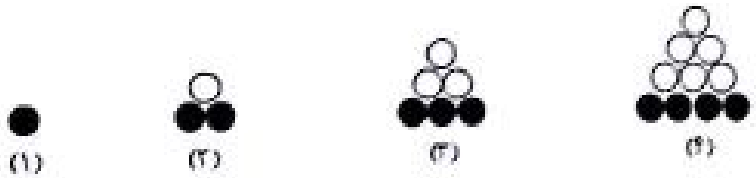

۶۵-

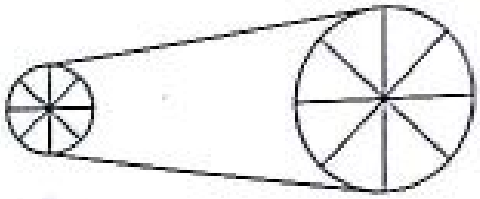

در شکل زیر ، اگر مساحت چرخ بزرگ ۱۶ برابر چرخ کوچک باشد و چرخ کوچک ۶۰ دور بزند ، چرخ بزرگ چند دور خواهد زد ؟

۱) ۱۰ دور
۲) ۱۵ دور
۳) ۲۵ دور
۴) ۱۷ دور

۶۶- ضخامت یک کتاب ۱۸ میلی متر است . اگر هر جلد آن ۲ میلی متر و هر برگ آن ۰/۰۷ میلی متر ضخامت داشته باشد ، این کتاب چند برگ دارد ؟

۱) ۱۰۰ ۲) ۲۲۸ ۳) ۲۰۰ ۴) ۲۵۷

۶۷- از بین مضرب های دو رقمی عدد ۲۰ ، یک عدد را تصادفی انتخاب کرده ایم . احتمال اینکه عدد انتخاب شده مضرب ۸ باشد ، کدام گزینه درست است ؟

۱) $\frac{۸}{۲۰}$ ۲) $\frac{۲}{۱۰}$ ۳) $\frac{۳}{۴}$ ۴) $\frac{۱}{۲}$

گروه آموزشی
ساغر
www.sagharedu.ir
@sagharedu

anner

۶۸- اگر شکل زیر را حول نقطه ی مشخص شده ۲۰۲۰ درجه در خلاف جهت حرکت عقربه های ساعت دوران دهیم ، کدام گزینه به دست می آید؟

۱) 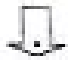
۲) 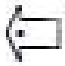
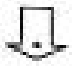
۳) 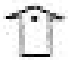
۴) 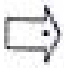

۶۹- ساعتی زمان ۶/۴ ساعت را نشان می دهد . زاویه ی بین عقربه های دقیقه شمار و ساعت شمار چند درجه است ؟

۱) ۱۴۷ ۲) ۱۸ ۳) ۴۸ ۴) ۹۵

۷۰- پدر « مهدی » و « ریحانه » عبارت $(۲۰۱۷/۴ - ۲۵/۴ \times ۳۹/۵)$ را به فرزندانش داد . تا حاصل آن را با تقریب کم تر از ۱ به روش گرد کردن به دست آورند . مهدی گفت : « من ابتدا تقریب می زنم و سپس حاصل را به دست می آورم . » ریحانه گفت : « من ابتدا حاصل را به دست می آورم و سپس تقریب می زنم . » اختلاف عددهایی که « مهدی » و « ریحانه » به دست می آورند ، کدام است ؟

۱) ۱ ۲) ۲ ۳) ۳ ۴) ۴

۷۱- نسبت زمین محمد به رضا ۳ به ۴ و نسبت زمین محمد به علی ۲ به ۵ است . اگر آن ها روی هم ۳۴۸ هکتار زمین داشته باشند ، اختلاف زمین علی و رضا چند متر مربع است ؟

۱) ۱۰۸۰۰۰ ۲) ۸۴۰۰۰۰ ۳) ۱۰۸۰۰۰۰ ۴) ۲۴۰۰۰۰

۷۲- فروشنده ای تلویزیونی را ابتدا ٪۱۰ و سپس ٪۱۵ تخفیف می دهد . اگر قیمت اولیه آن ۲۵۰۰۰۰ تومان باشد خریدار بابت خرید آن چند تومان باید بپردازد؟

۱) ۱۸۷۵۰۰ تومان ۲) ۱۹۵۷۵۰ تومان ۳) ۱۹۱۲۵۰ تومان ۴) ۱۹۲۵۰۰ تومان

۷۳- قرار شد ۹ کارگر کاری را در ۸ روز انجام دهند. پس از آن که نصف کار انجام شد ۳ کارگربه تعدادکارگران اضافه گردید. کل کار پس از چند روز تمام می شود ؟

۱) ۳ روز ۲) ۷ روز ۳) ۶ روز ۴) ۷/۵ روز

۷۴-

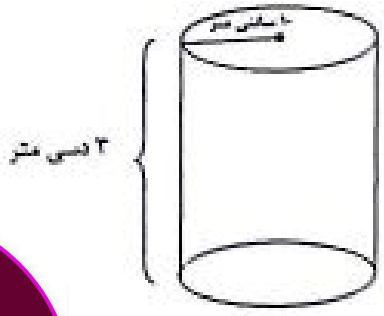

برای ساختن استوانه ی زیر چند سانتی متر مربع مقوا لازم است ؟
(شعاع قاعده ۱۰ سانتی متر و ارتفاع استوانه ۳ دسی متر است)

۱) ۱۸۸۴
۲) ۲۵۱۲/۸
۳) ۱۹۲۶/۸
۴) ۲۵۱۲

گروه آموزشی ساغر
www.sagharedu.ir
@sagharedu

anner

۷۵-

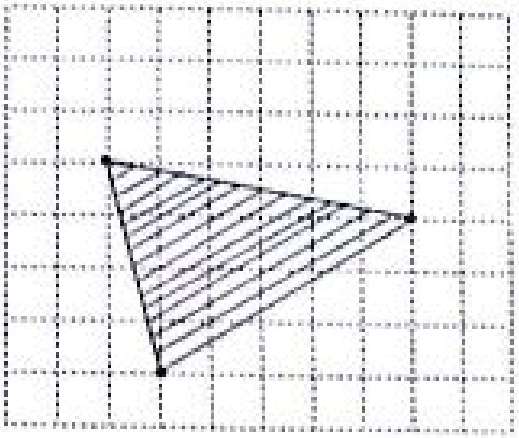

مساحت مثلث هاشور خورده کدام گزینه است ؟

۱) ۱۲
۲) ۱۱/۵
۳) ۱۲/۵
۴) ۱۰/۵

۷۶- از یک رأس یک چند ضلعی منتظم ۱۲ قطر می گذرد . اندازه ی هر زاویه داخلی آن چند درجه است ؟

۱) ۲۴ درجه ۲) ۱۵۰ درجه ۳) ۱۴۰ درجه ۴) ۱۵۶ درجه

۷۷- اگر دو برابر مکمل زاویه ی « الف » ، مساوی با ۶ برابر متمم آن باشد ، اندازه ی زاویه ی « الف » چند درجه است ؟

۱) ۱۳۵ ۲) ۴۵ ۳) ۱۶۰ ۴) ۲۲/۵

۷۸- استخری به ابعاد ۹ و ۵ و ۴ متر به وسیله ۴ لوله که از هر کدام ۵ لیتر آب در هرثانیه بیرون می آید ، در حال پر شدن است . چند ساعت طول می کشد که استخر پر از آب شود ؟

۱) ۴/۵ ۲) ۲۵ ۳) ۱۵۰ ۴) ۲۵۰

۷۹-

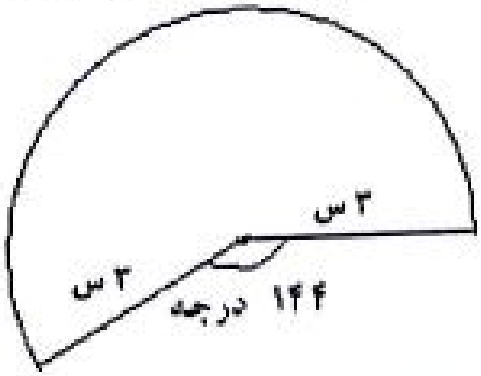

مقیاس یک نقشه $\frac{۱}{۵۰}$ است . یعنی هر یک سانتی متر روی نقشه برابر با ۵۰ متر بر روی زمین است . اگر شکل زیر که مربوط به یک ساختمان تجاری است ، قسمتی از نقشه باشد ؛ مساحت کف ساختمان بر روی زمین چند متر مربع است ؟

۱) ۴۲۳۹
۲) ۴۲۳۹۰
۳) ۲۸۲۶
۴) ۲۸۲۶۰

۸۰- در یک کارتن به ابعاد ۶۰ و ۴۰ و ۳۰ سانتی متر ، هر تعداد جعبه های مکعب شکل به بُعد ۶ سانتی متر جای می گیرد را قرار می دهیم و در فضای باقی مانده کارتن ، هر تعداد جعبه های مکعب شکل به بُعد ۴ سانتی متر جای می گیرد را قرار می دهیم . در نهایت در فضای باقی مانده هر تعداد جعبه ی مکعب شکل به بُعد ۲ سانتی متر جای می گیرد را قرار می دهیم . چند جعبه ی مکعب شکل در کارتن (بعد از قرار دادن مکعب های ۶ و ۴ سانتی متری) قرار می گیرد ؟

۱) ۶۰ ۲) ۱۲۰ ۳) ۲۴۰ ۴) ۲۸۰

« موفق باشید »

گروه آموزشی
ساغر
www.sagharedu.ir
@sagharedu
canner